V 1979

3 3 3

ТУ-19-241-77

5

5

студия

ДИАФИЛЬМ

07—3—138

ПЕРЕМЕЩЕНИЕ ПЛОСКОСТИ

К СВЕДЕНИЮ УЧИТЕЛЯ

Материал этого диафильма органически связан с содержанием диафильмов «Отображение фигур» и «Формирование понятия конгруэнтности двух фигур». Понятие «перемещение» основано на таких понятиях, как «отображение фигуры на себя» и «отображение, сохраняющее расстояния между точками». Повторению этих понятий посвящены кадры 3—11.

Вторая часть диафильма (с 13 по 35 кадр) рассматривает некоторые общие свойства перемещений.

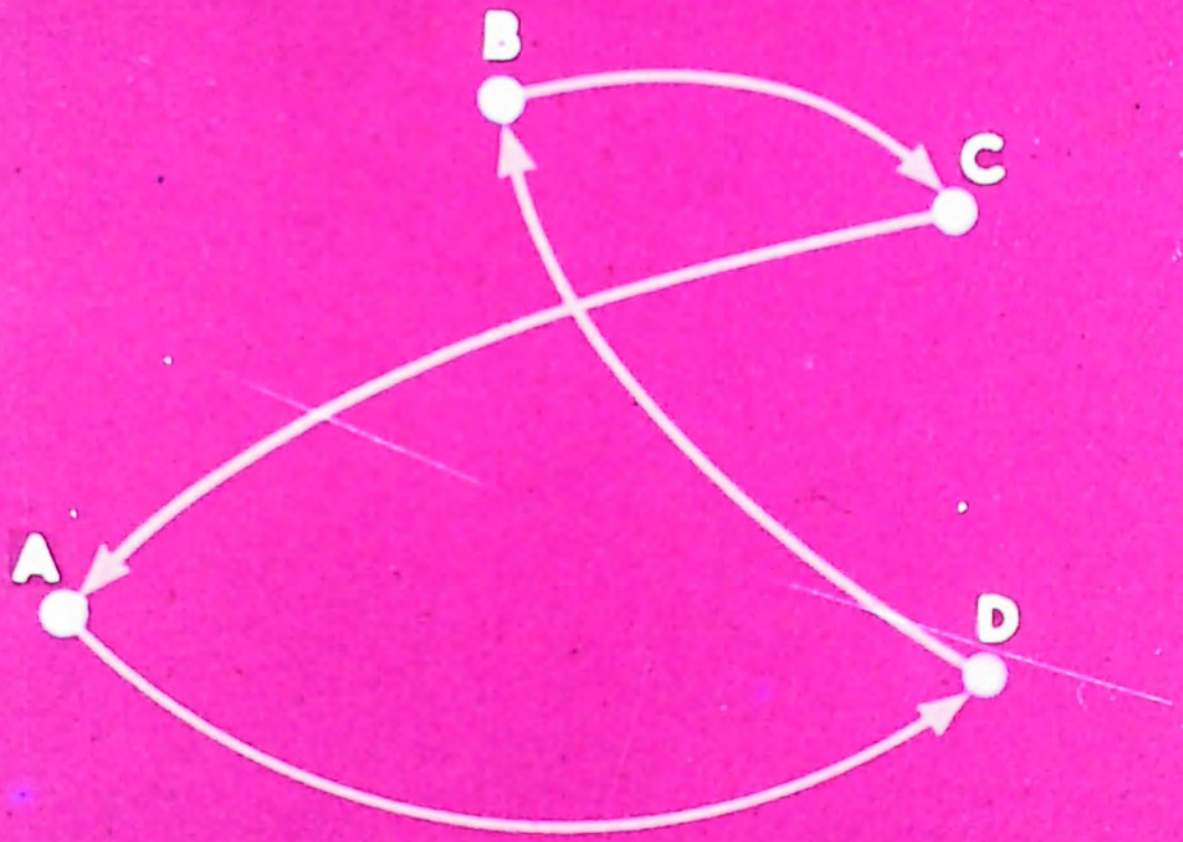

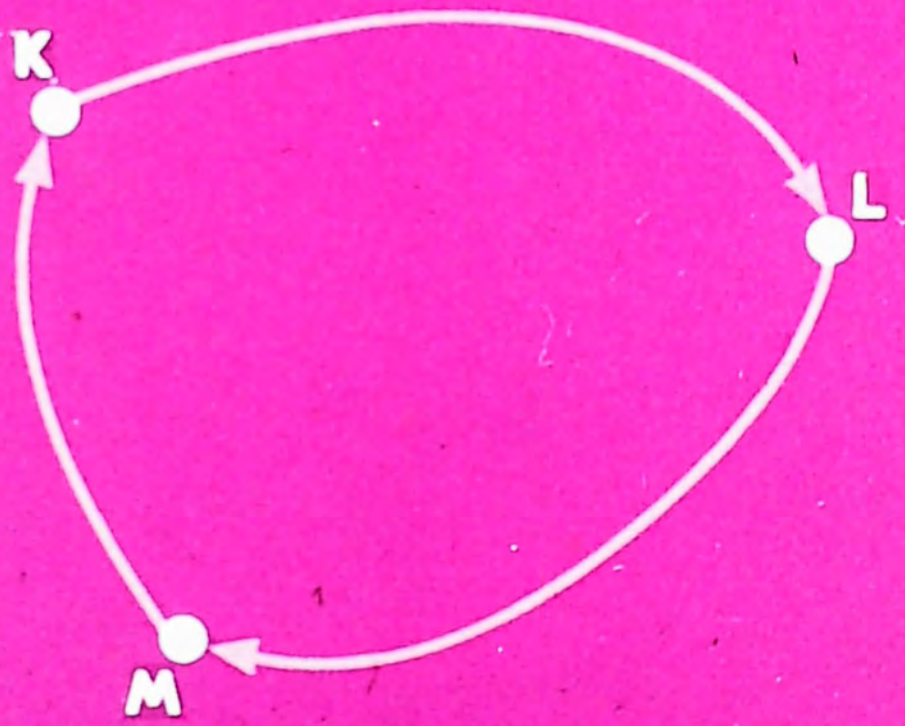

Задано отображение фигуры {A, B, C, D} на себя. Найдите в данном отображении образы точек A, B, C и D. Найдите образы фигур {A, C}; {B, C, D}; {A, B, C, D}.

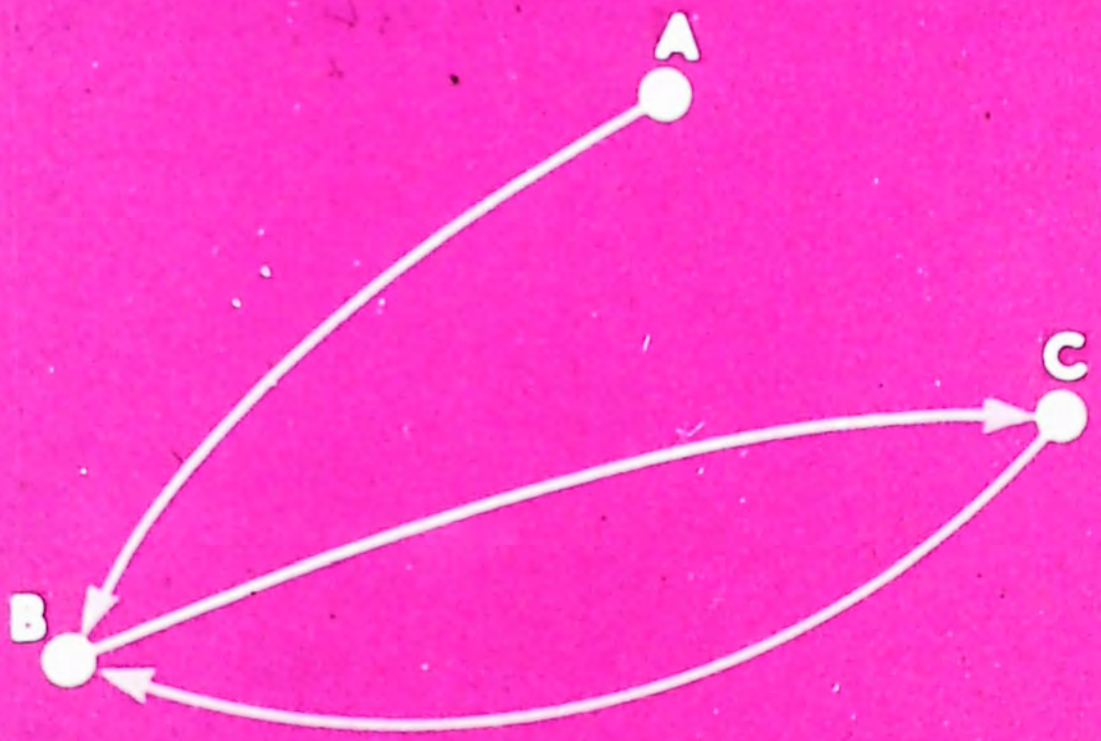

Задано отображение фигуры {K, L, M} на себя. Покажите, что все точки фигуры {K, L, M} в данном отображении имеют образы и все точки этой фигуры являются образами.

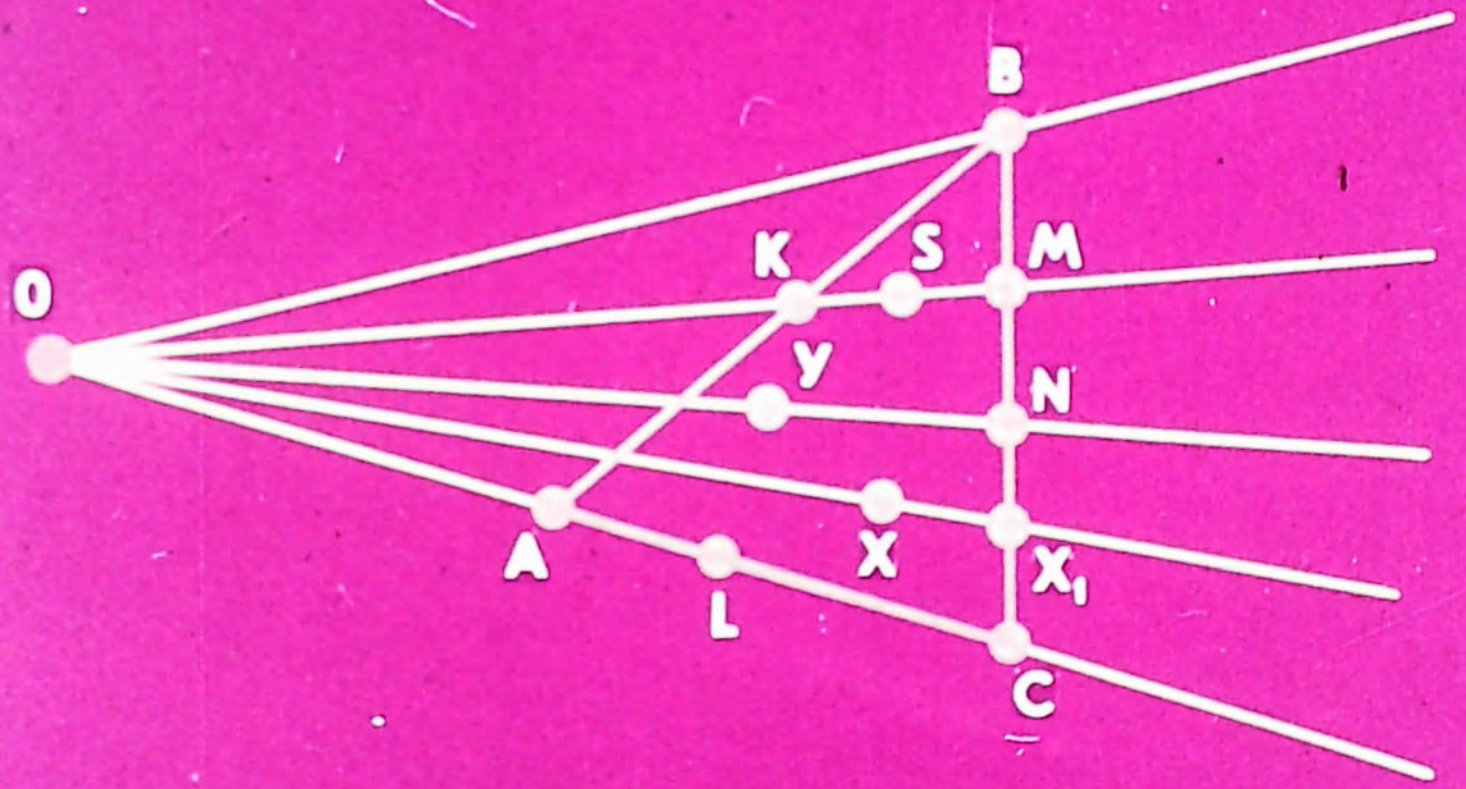

Укажите, отображение какой фигуры на какую задано. Является ли рассматриваемое соответствие отображением фигуры {A, B, C} на себя?

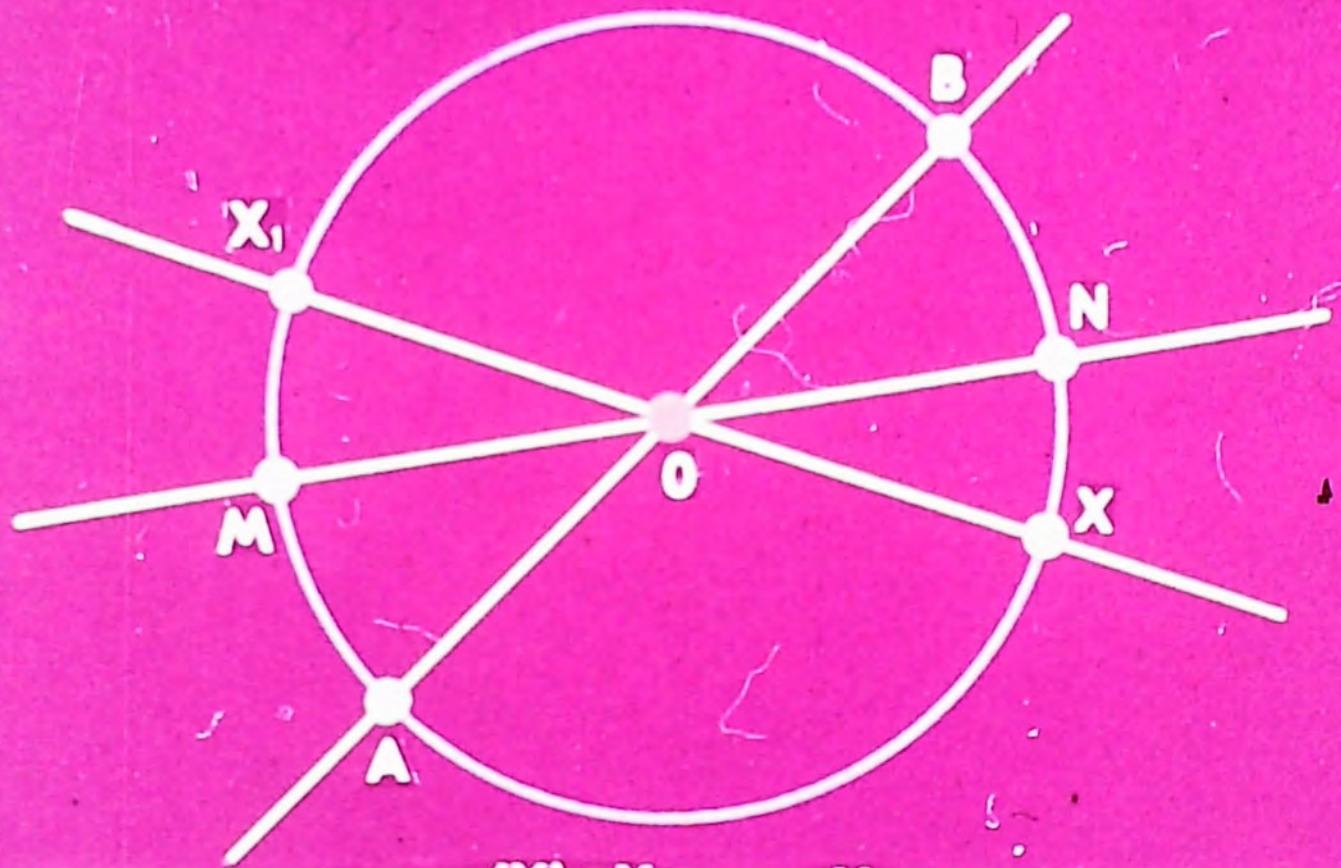

В соответствии $h: h(X)=X_1$, где $X \in \Delta ABC$, а $X_1=[OX) \cap [BC]$, $O \in (AC)$. Найдите: $h(B)$; $h(K)$; $h(S)$; $h(A)$; $h(L)$; $h(Y)$.
Является ли отображением соответствие h?
Является ли h отображением треугольника ABC на себя?

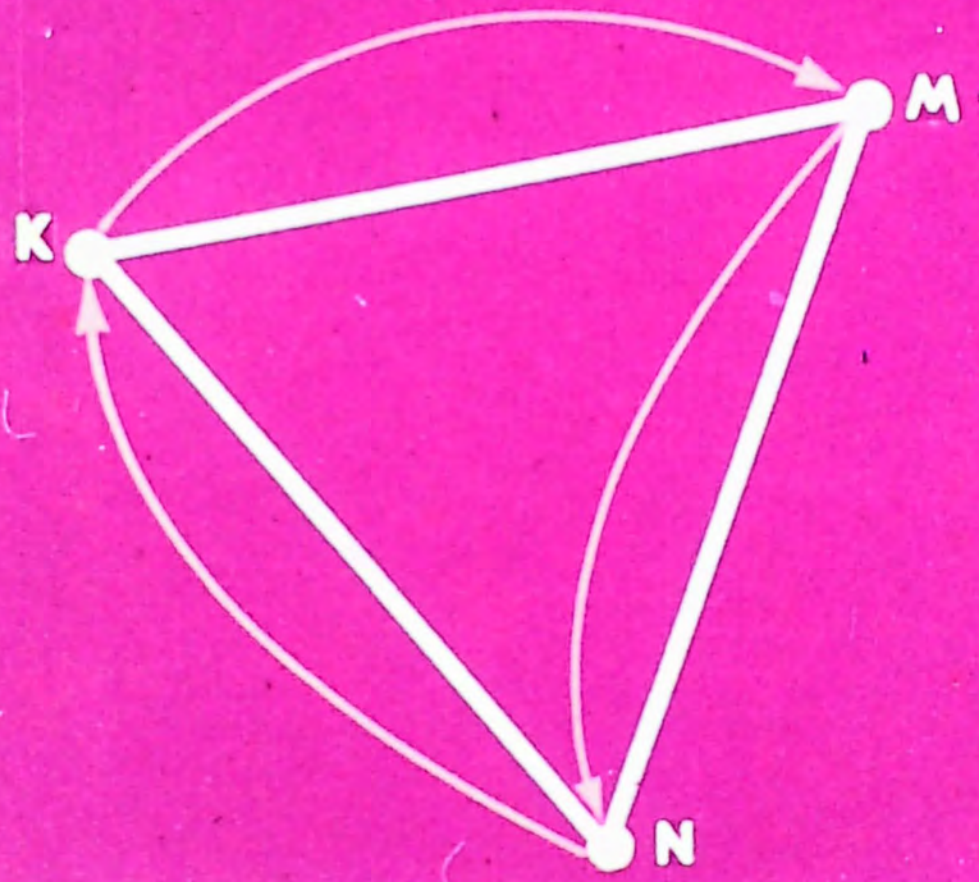

В соответствии q: q (X) = X_1, где X — точка окружности (O, |OA|), а X_1 — отличная от X точка пересечения данной окружности и прямой OX. Найдите: q (A), q (M), q (B), q (X_1). Является ли соответствие q отображением данной окружности на себя?

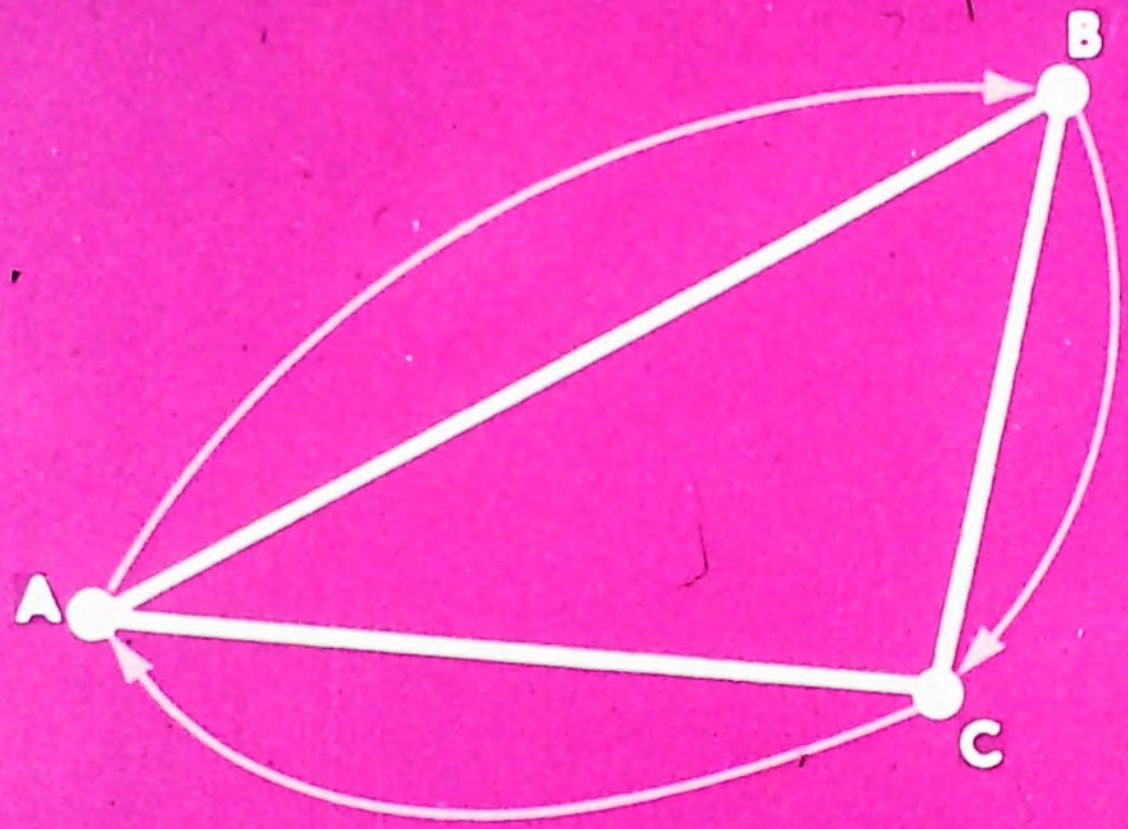

Треугольник KMN равносторонний. В отображении r: r (K)=M; r(M)=N и r(M)=K. Является ли r отображением фигуры {K, M, N} на себя? Докажите, что r сохраняет расстояние между точками.

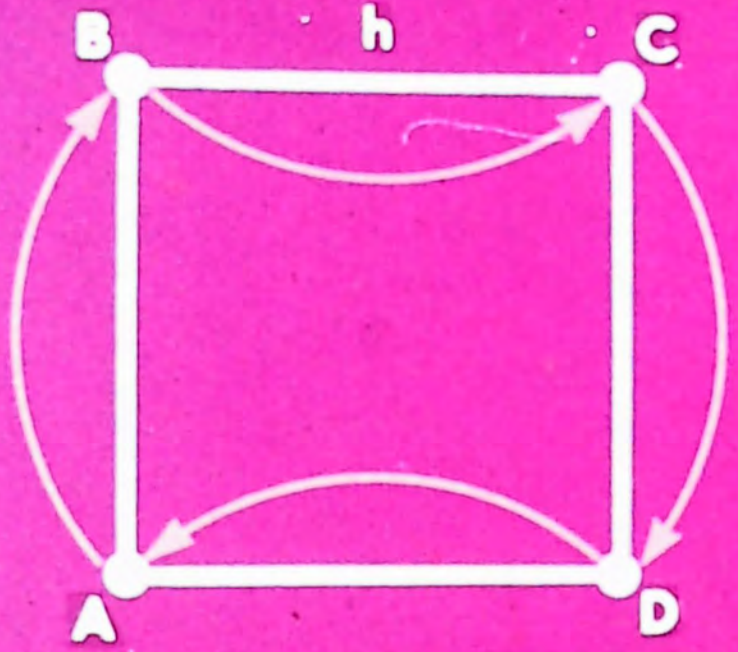

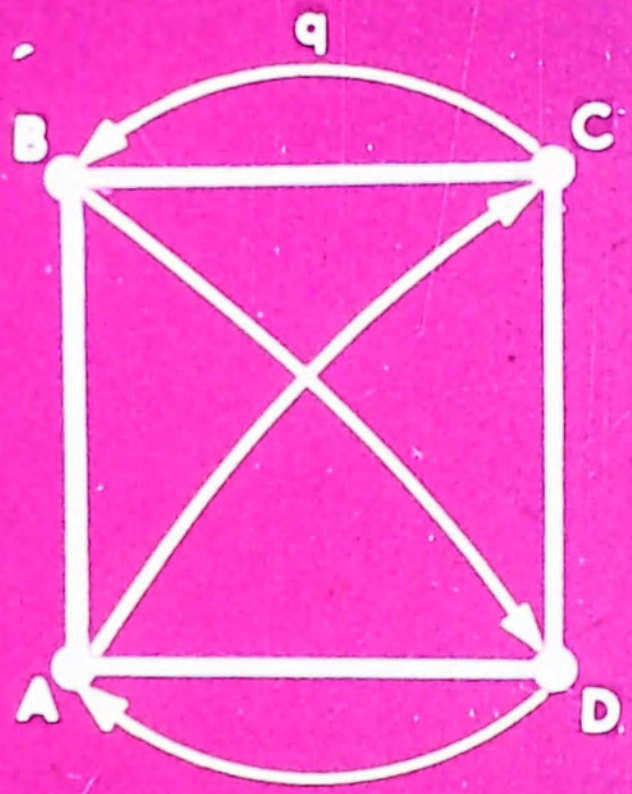

В треугольнике ABC(|AB|>|BC|). В отображение p:p(A)=B; p(B)=C; p(C)=A. Является ли p отображением фигуры {A, B, C} на себя? Докажите, что p не сохраняет расстояния между точками.

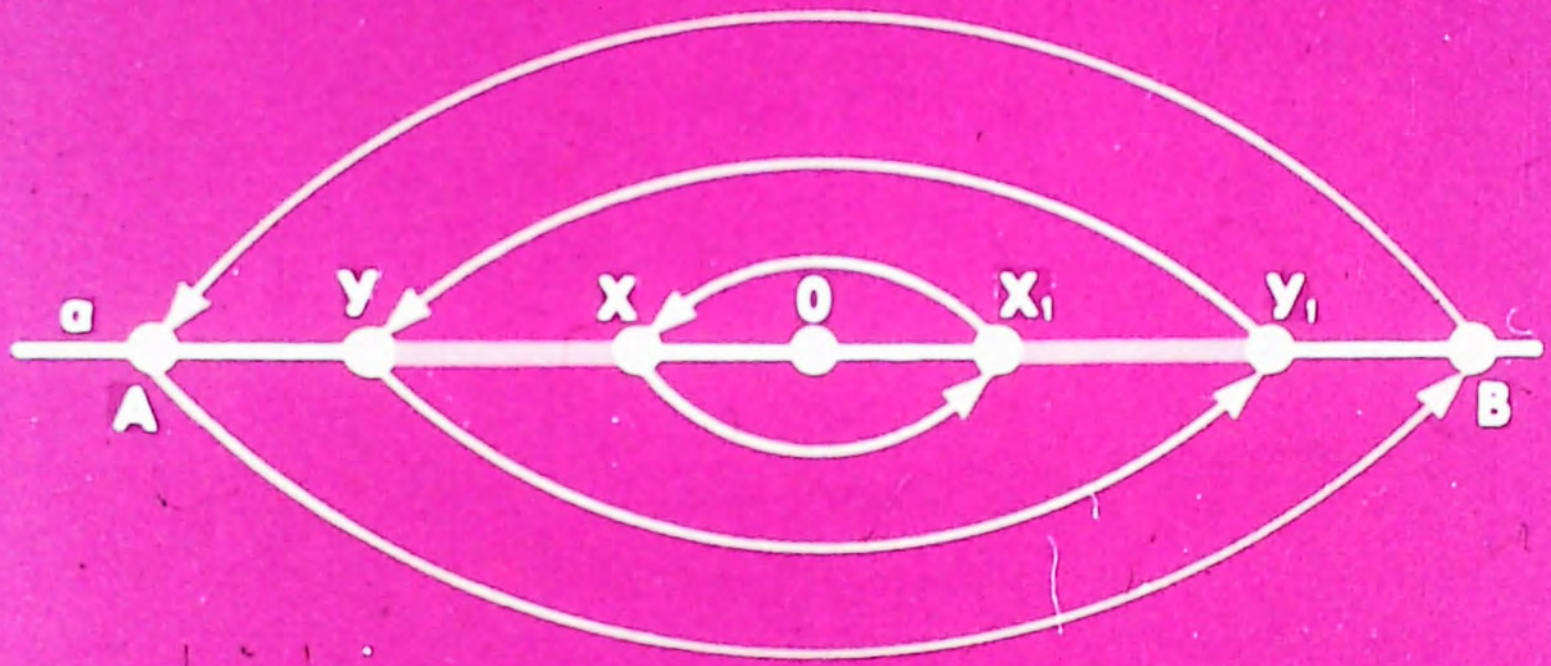

ABCD — квадрат. Заданы два отображения фигуры {A, B, C, D} на себя (h и q). Какое из этих отображений сохраняет расстояние между точками?

В отображении t прямой a на себя: $t(X)=X_1$, где $|0X|=|0X_1|$. Найдите: $t(У)$; $t(A)$; $t(X_1)$; $t(У_1)$; $t(B)$; $t(0)$. Верно ли, что $|XУ|=|X_1У_1|$, где $X_1=t(X)$ и $У_1=t(У)$? Сохраняет ли отображение t расстояния между точками?

В предыдущих кадрах были рассмотрены отображения некоторых фигур на себя, сохраняющие расстояния между точками. Особо изучаются различные отображения плоскости на себя, сохраняющие расстояния между точками. Такие отображения называются перемещениями плоскости или просто перемещениями.

Рассмотрим некоторые общие свойства перемещений.

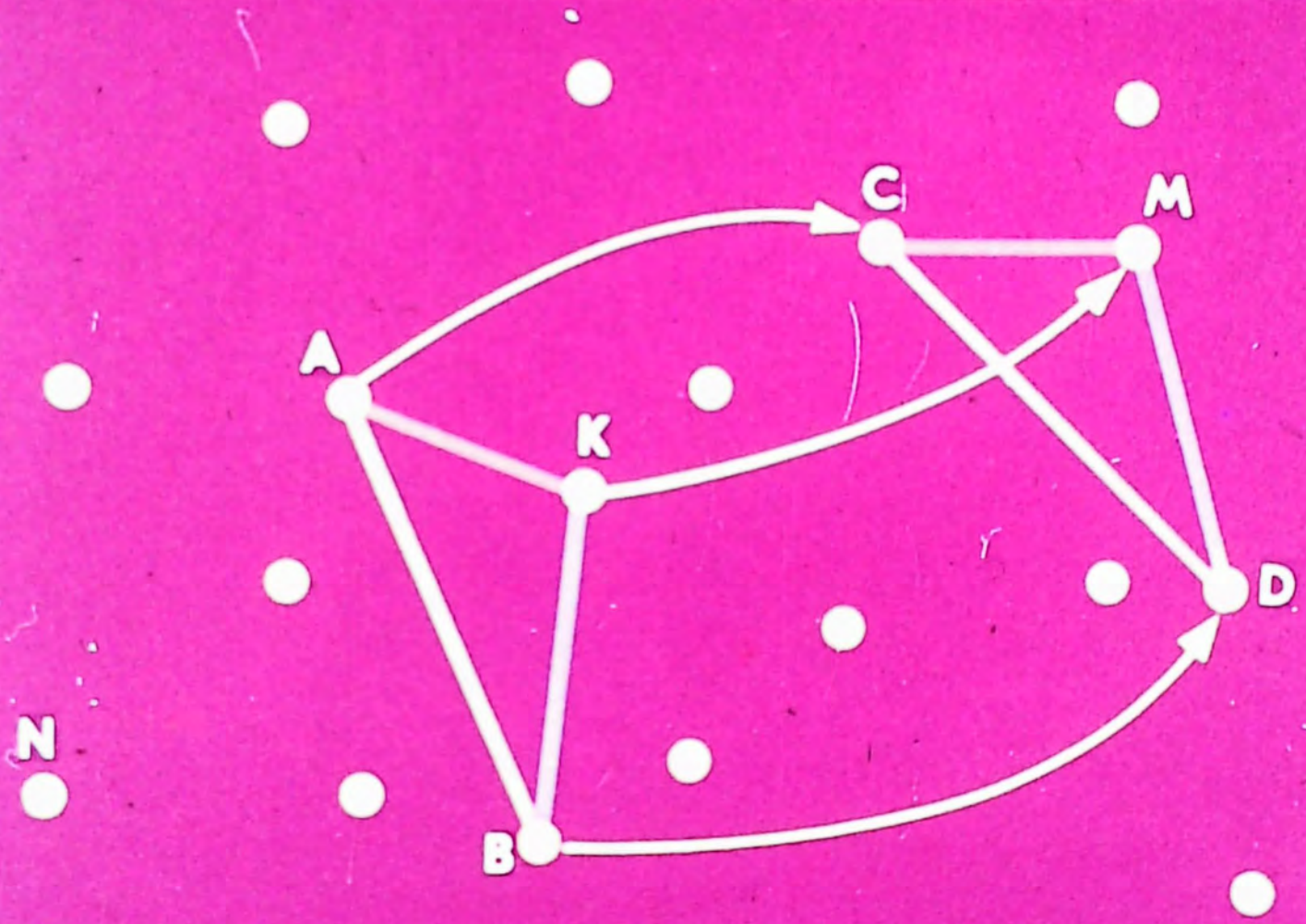

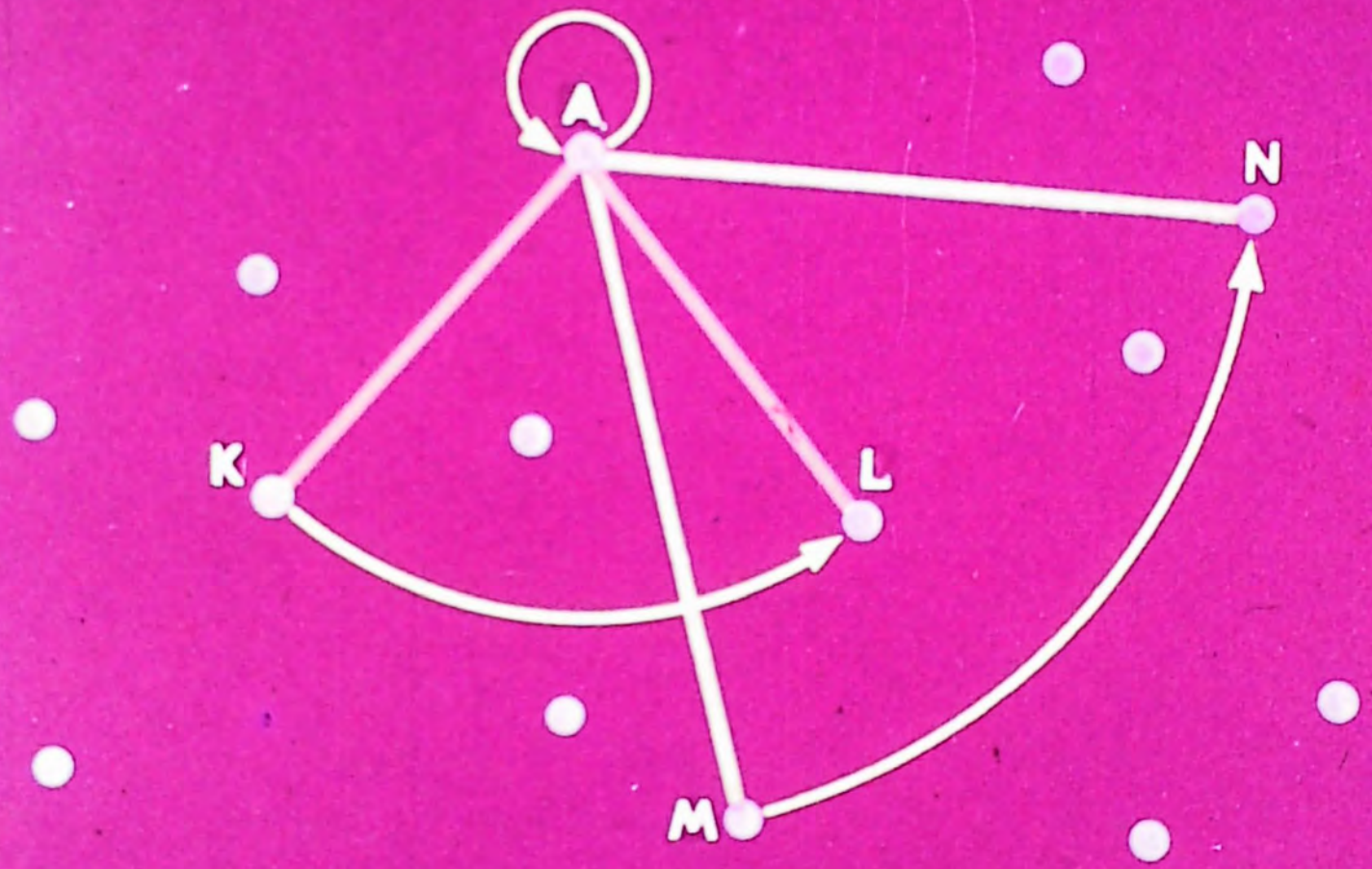

В перемещении q: q(A)=C; q(B)=D; q(K)=M. Верно ли высказывание: |AB|=|CD|; |AK|=|CM|; |KM|=|BD|? Может ли в перемещении q образом точки N быть точка C?

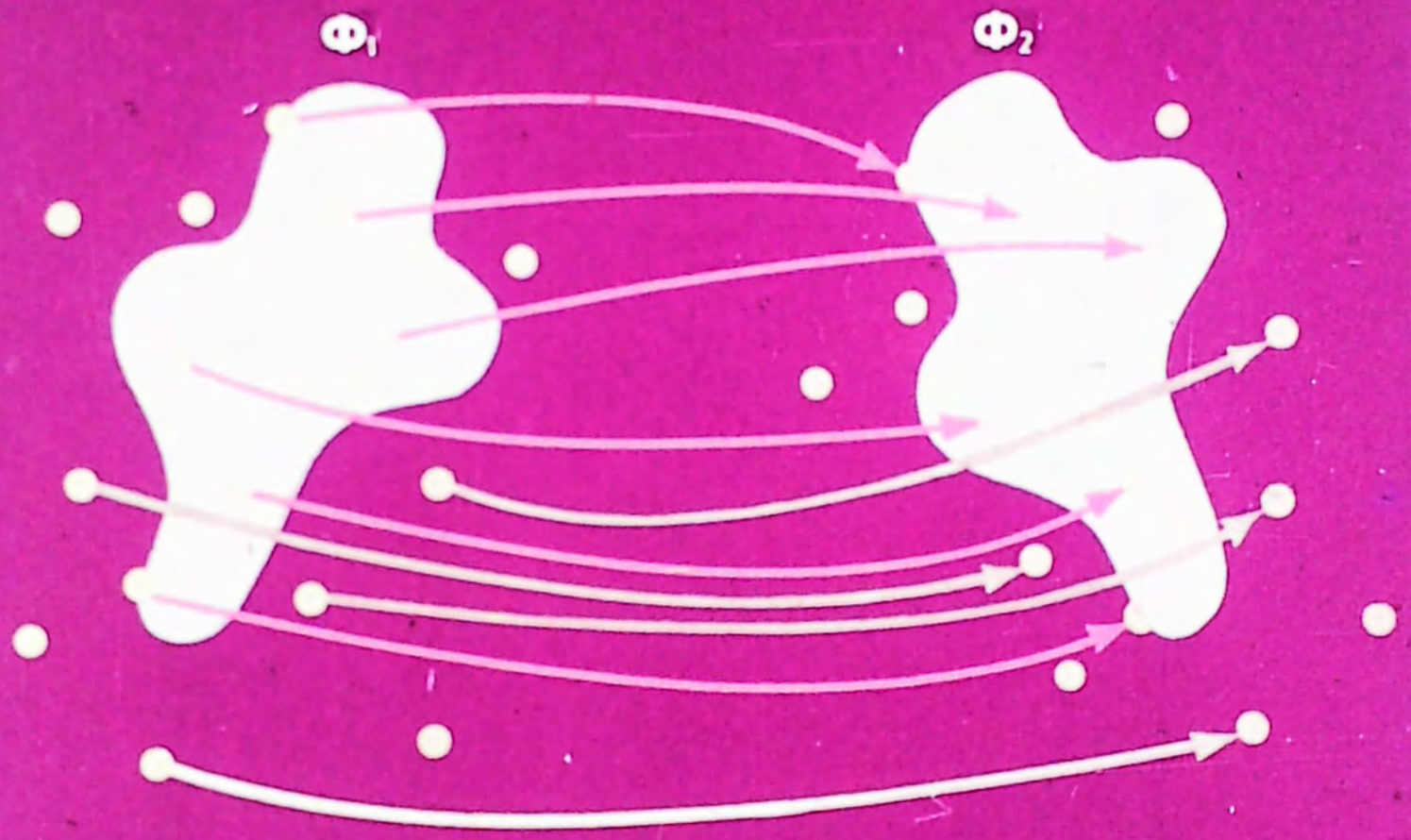

В перемещении h:h(A)=A, h(K)=L ; h(M)=N. Докажите, что точки K и L одинаково удалены от точки A. Какие ещё две точки плоскости удалены от точки A на одно и то же расстояние?

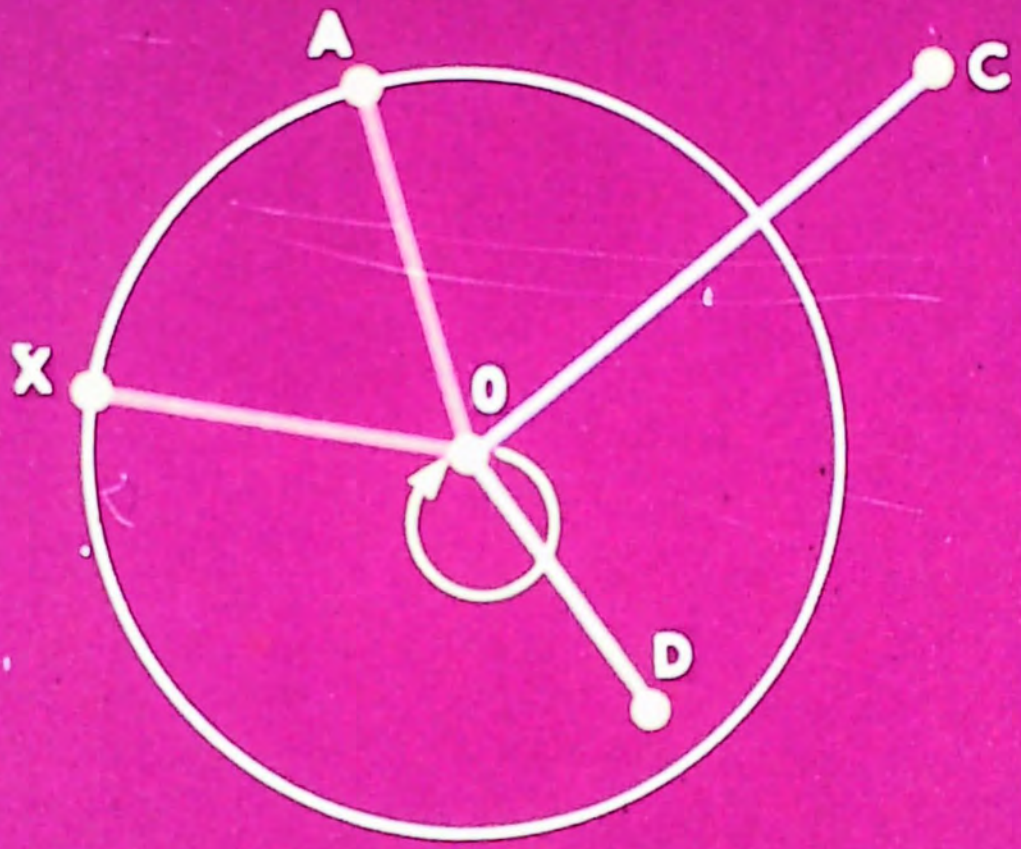

Фигура Φ_2—множество образов всех точек фигуры Φ_1 в перемещении q. Поэтому фигура Φ_2 называется образом фигуры Φ_1 в перемещении q.

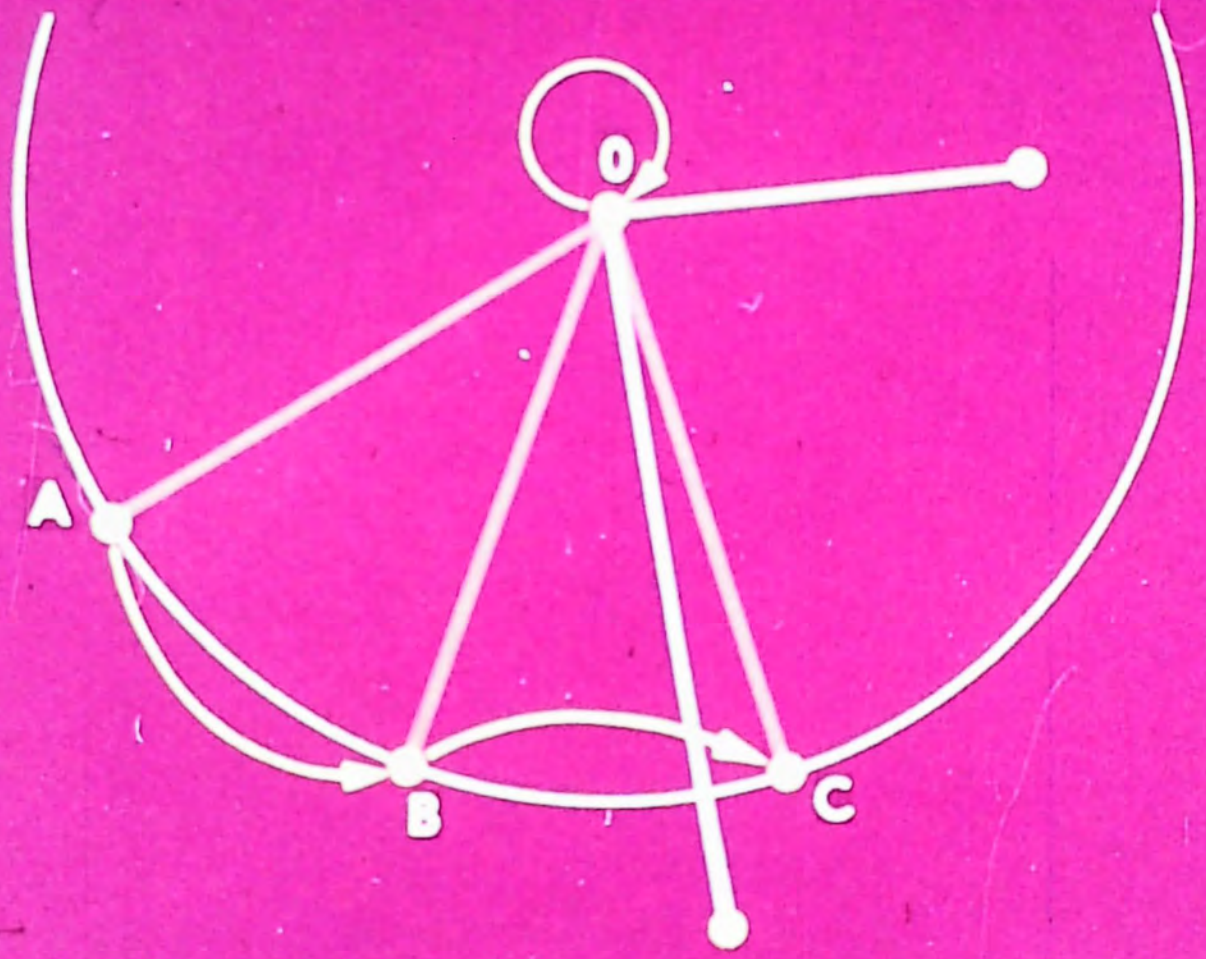

В перемещении p: p(0)=0. Точка X принадлежит окружности (0, r). Может ли: p(X)=A; p(X)=C; p(X)=D? Верно ли, что «в перемещении p образом любой точки окружности (0, r) является точка этой окружности»?

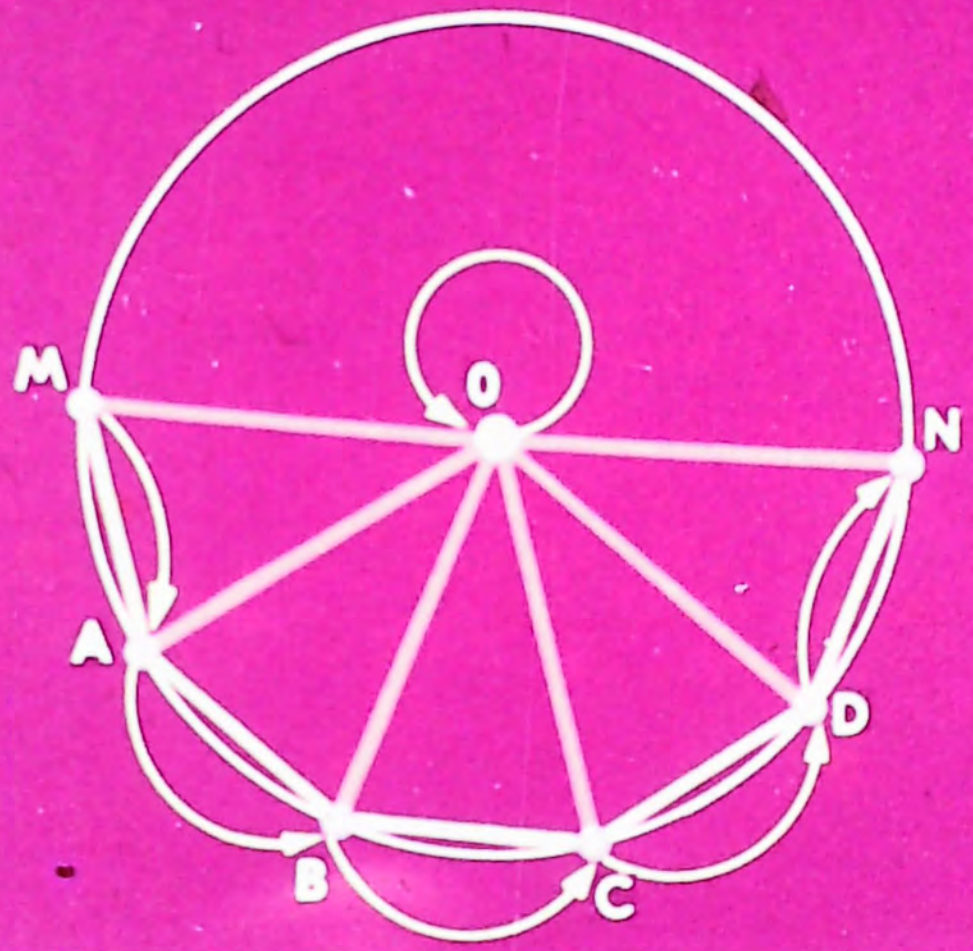

Точки A, B принадлежат окружности (O, r). В перемещении ℓ: $\ell(O)=O$, $\ell(A)=B$, $\ell(B)=C$. Докажите, что точка C принадлежит окружности (O, r). Почему $|AB|=|BC|$? Может ли в перемещении ℓ образом точки C быть точка B?

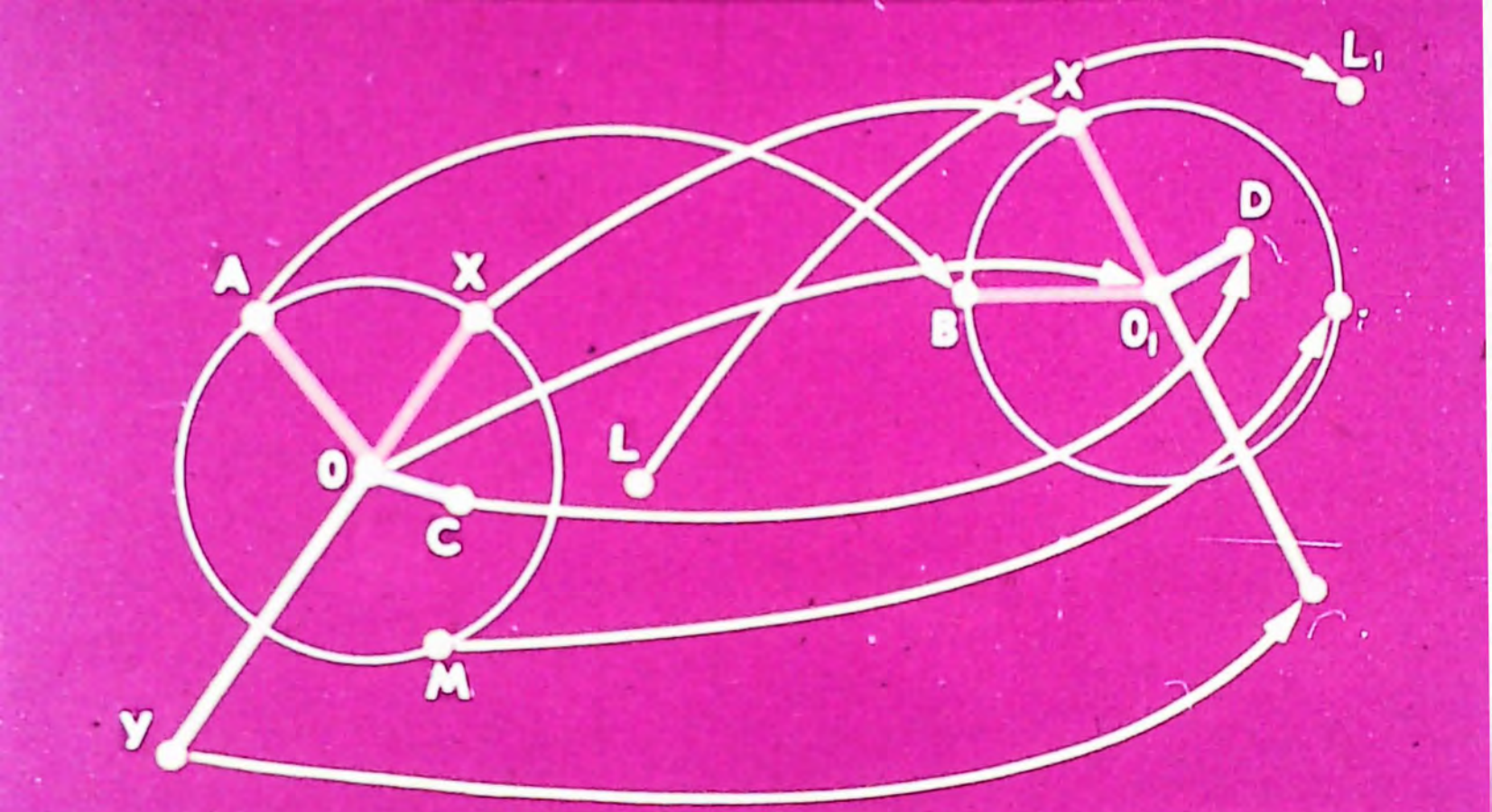

Точки A, B, C, D, M, N принадлежат окружности (O, r). |BC|=|CD|=|DN|=|AM|. В перемещении h: h(O) = O; h(A) = B; h(B) = C. Верно ли высказывание: h(C) = D; h(D) = C, h(D) = N, h(A)=M, h(M) = A?

В перемещении t: $t(O)=O_1$, $t(A)=B$. Докажите, что в перемещении t образом любой точки окружности $(O, |OA|)$ является точка окружности $(O_1, |O_1B|)$. Может ли $t(y)$ принадлежать кругу $(O_1, |O_1B|)$? Может ли $h(C)$ лежать вне круга $(O_1, |O_1B|)$? <u>В любом перемещении образом окружности (круга) является окружность (круг) того же радиуса.</u>

Задача 1.

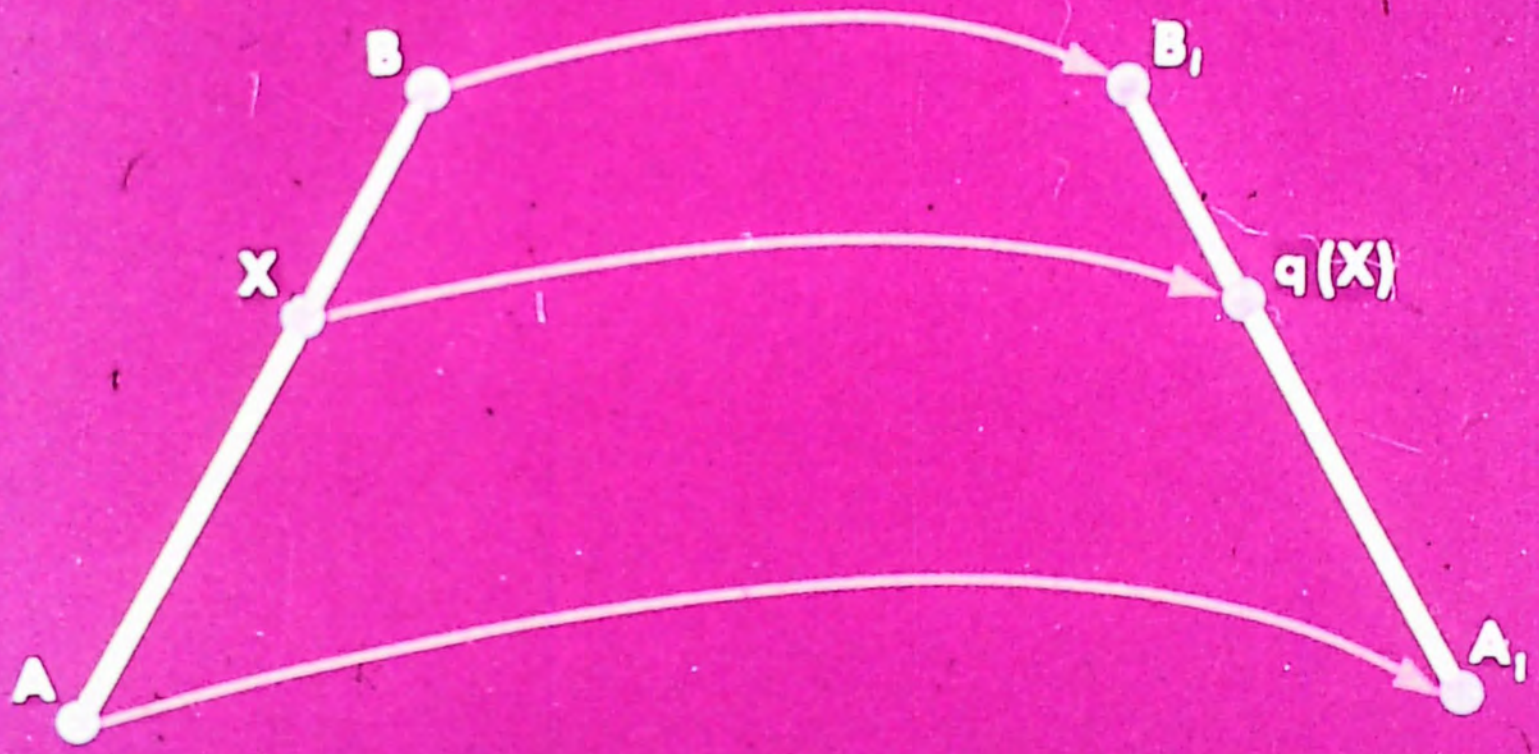

В перемещении q: $q(A)=A_1$; $q(B)=B_1$. Докажите, что образ любой точки отрезка AB принадлежит отрезку A_1B_1 (если $X \in [AB]$, то $q(X) \in [A_1B_1]$).

Решение задачи.

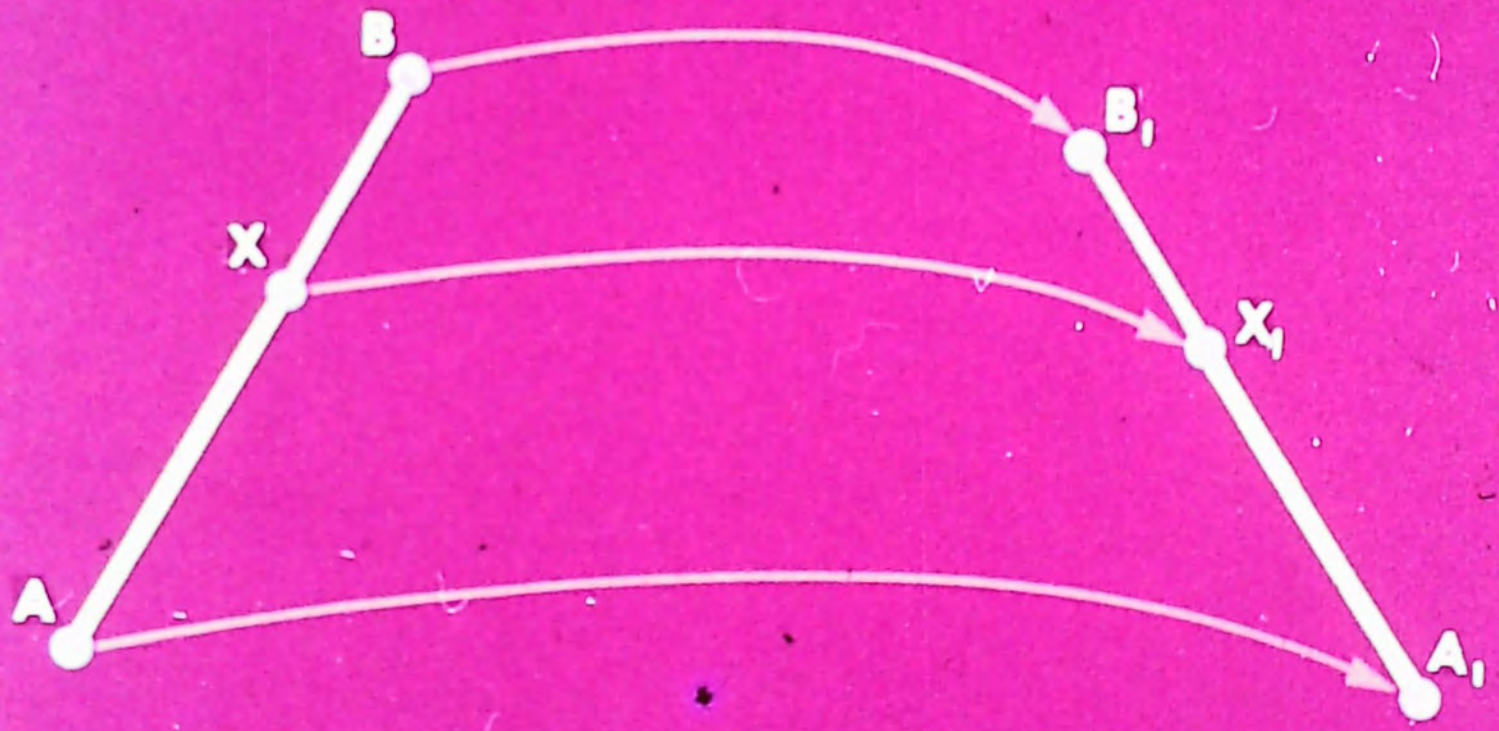

Пусть $q(X)=X_1$. Тогда $|AB|=|A_1B_1|$; $|AX|=|A_1X_1|$; $|XB|=|X_1B_1|$; $|AB|=|AX|+|XB|$; $|A_1B_1|=|A_1X_1|+|X_1B_1|$. Следовательно, $X_1 \in [A_1B_1]$. В перемещении образом любого отрезка является отрезок, ему конгруэнтный.

Задача 2.

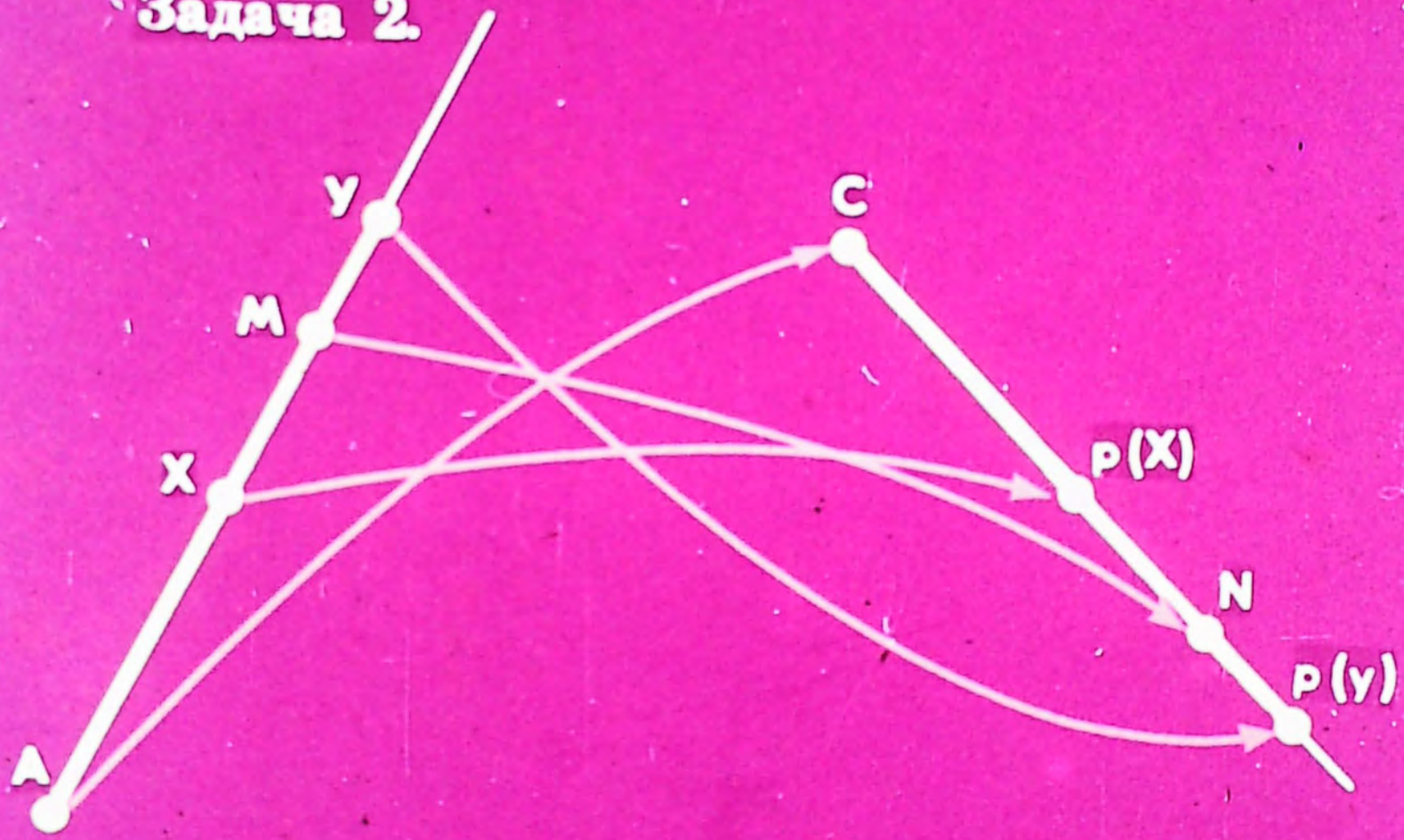

В перемещении p: p(A)=C; p(M)=N. Докажите, что образ любой точки луча AM принадлежит лучу CN.

Решение задачи.

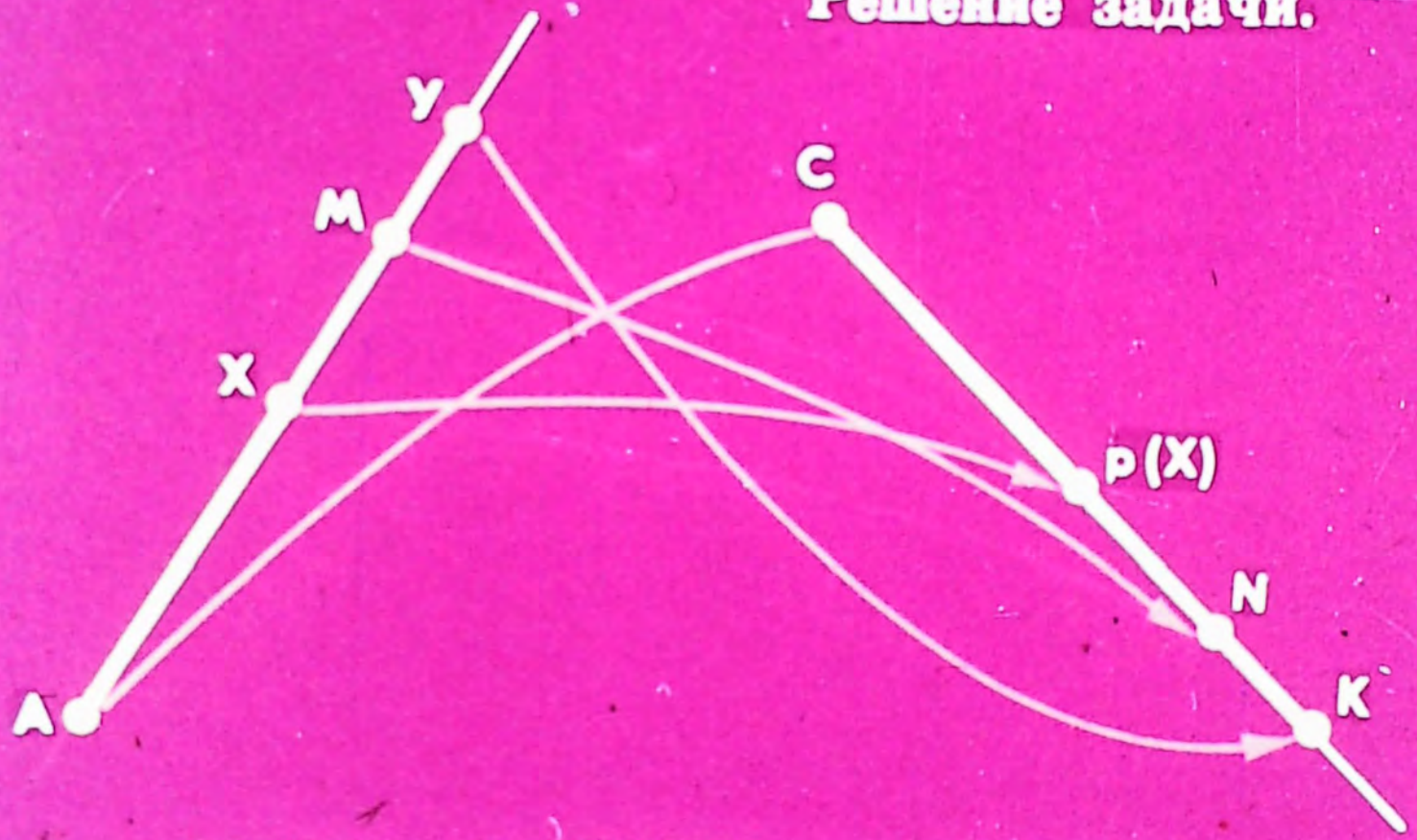

1. Если $X \in [AM]$, то $p(X) \in [CN]$, т.е. $p(X) \in [CN)$.

2. Пусть точка У лежит на луче АМ вне отрезка АМ. Тогда $M \in [AУ]$, $p(M) \in [CK]$, где $K = p(У)$; $N \in [CK]$; $K \in [CN)$.

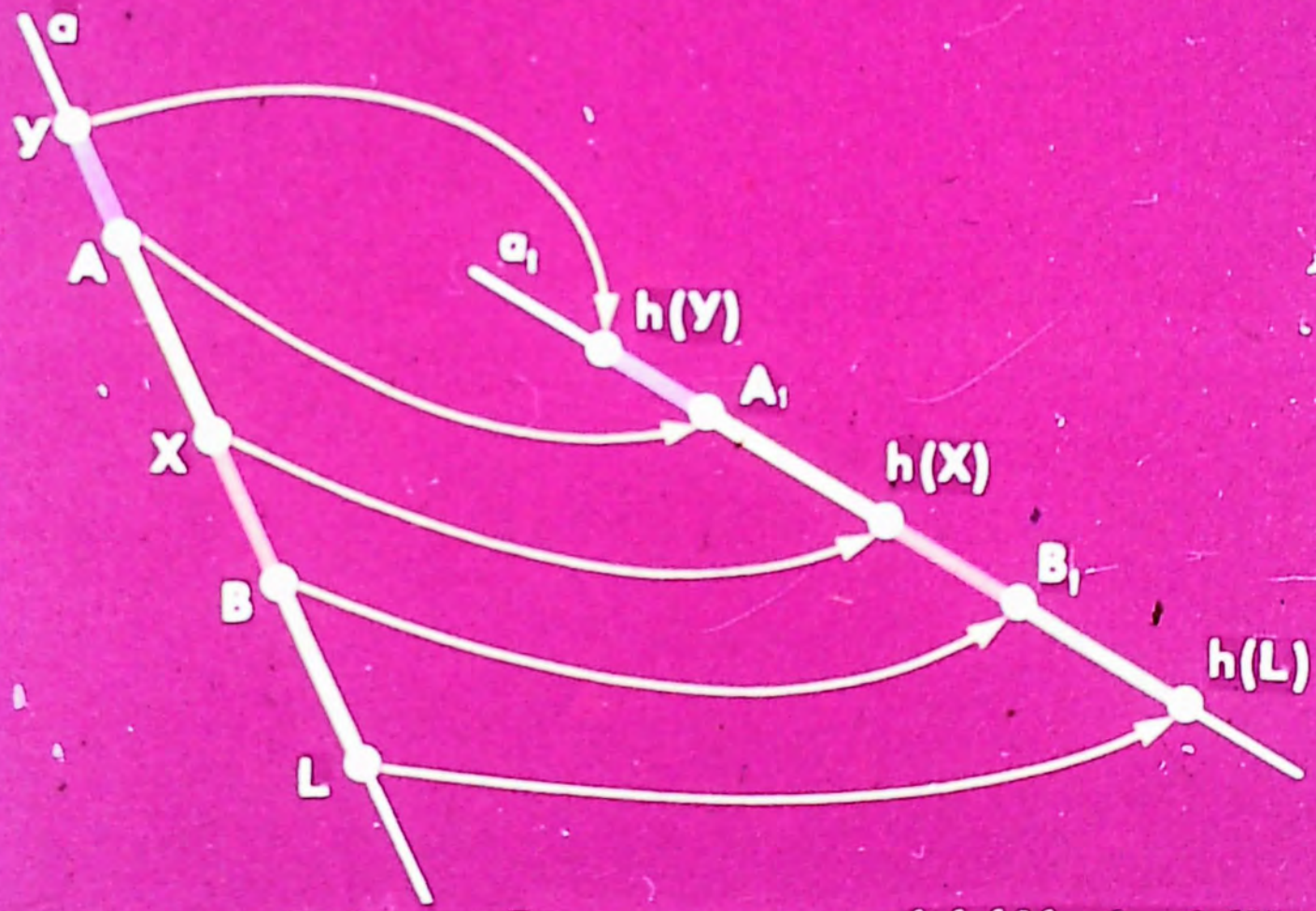

<u>В перемещении образом луча является луч.</u>

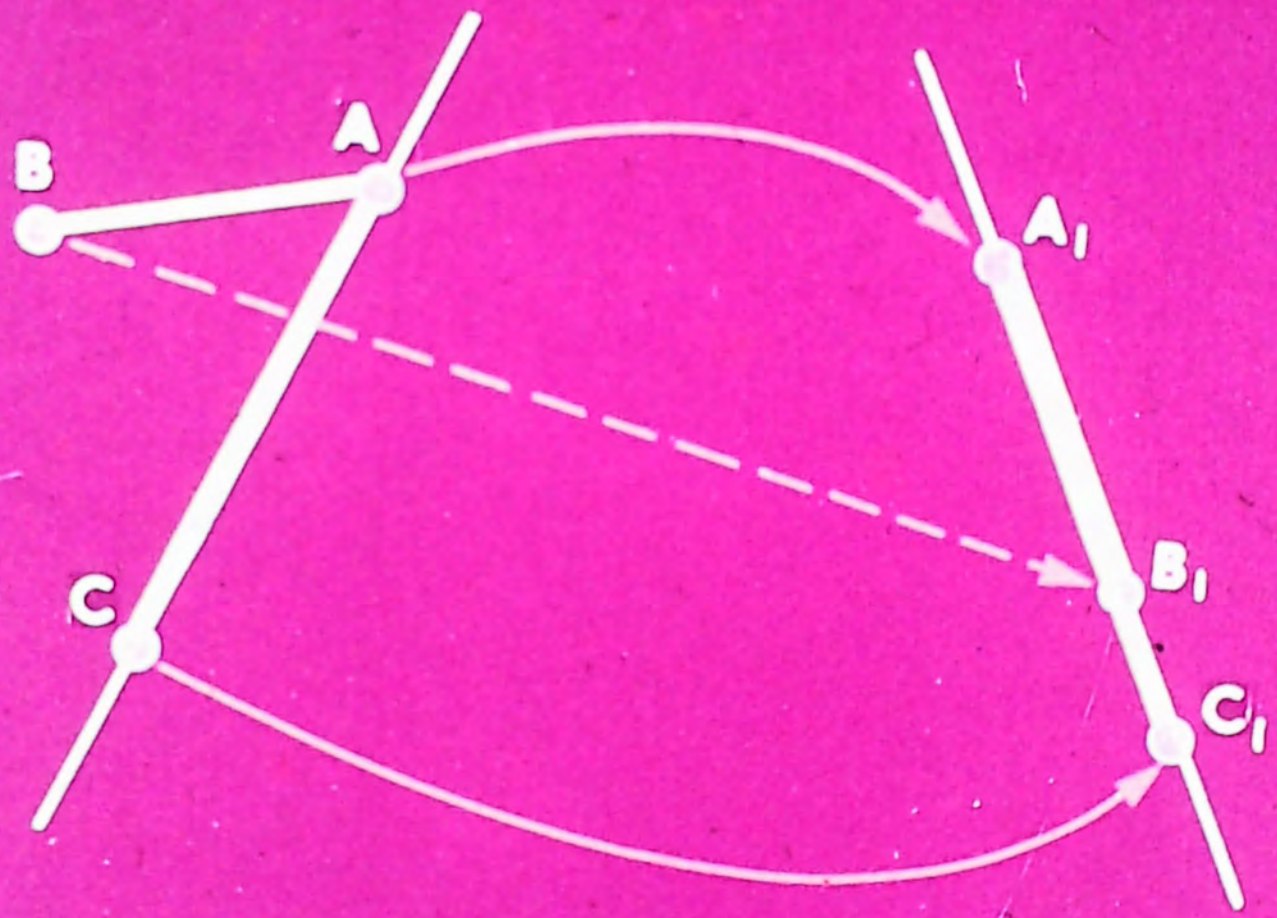

a — прямая. $\{A,B\} \subset a$. В перемещении $h: h(A)=A_1$; $h(B)=B_1$. Укажите в перемещении h образ: [AB]; [AB); [BA); прямой a. В перемещении образом прямой является прямая.

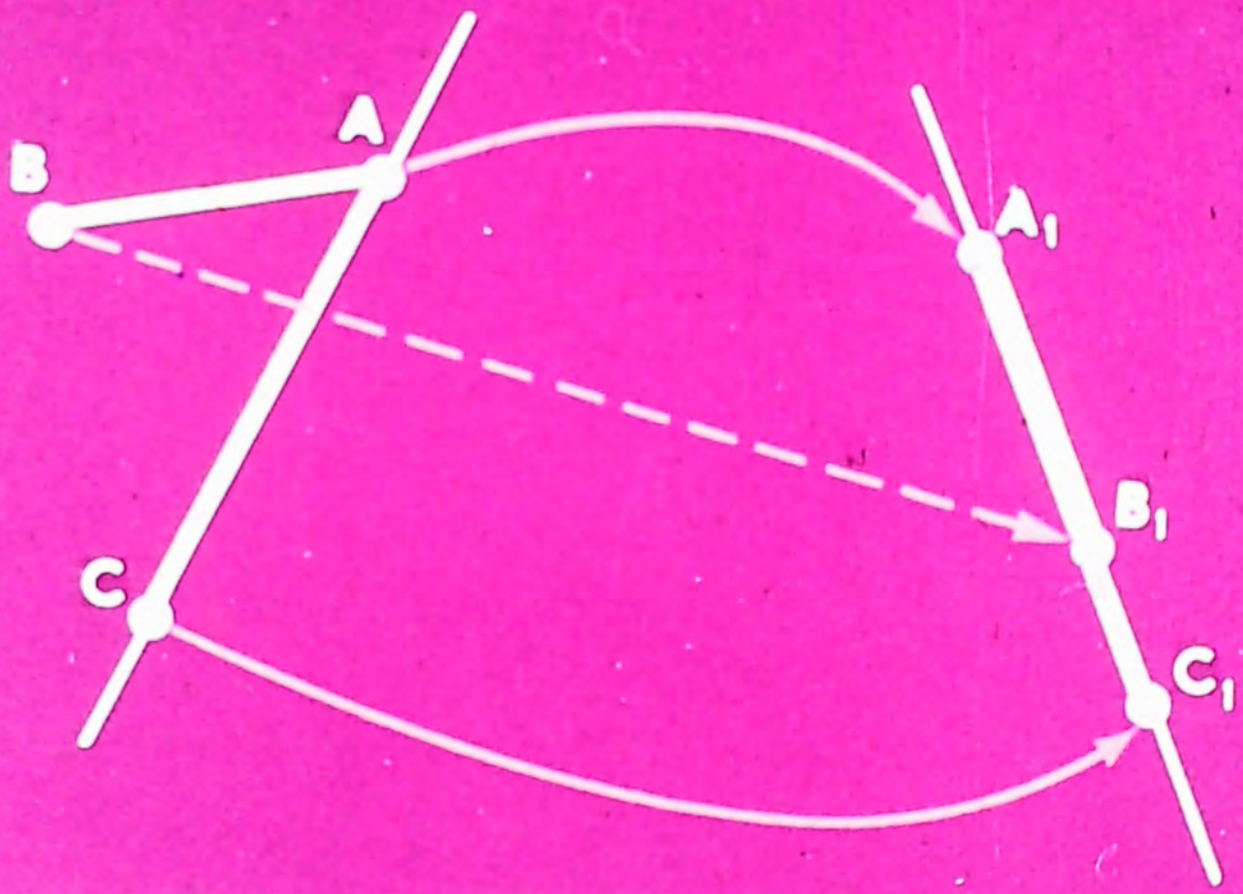

$B \notin (AC)$: $B_1 \in [A_1C_1]$. В перемещении q: $q(A)=A_1$ и $q(C)=C_1$. Докажите, что $q(B)\neq B_1$.

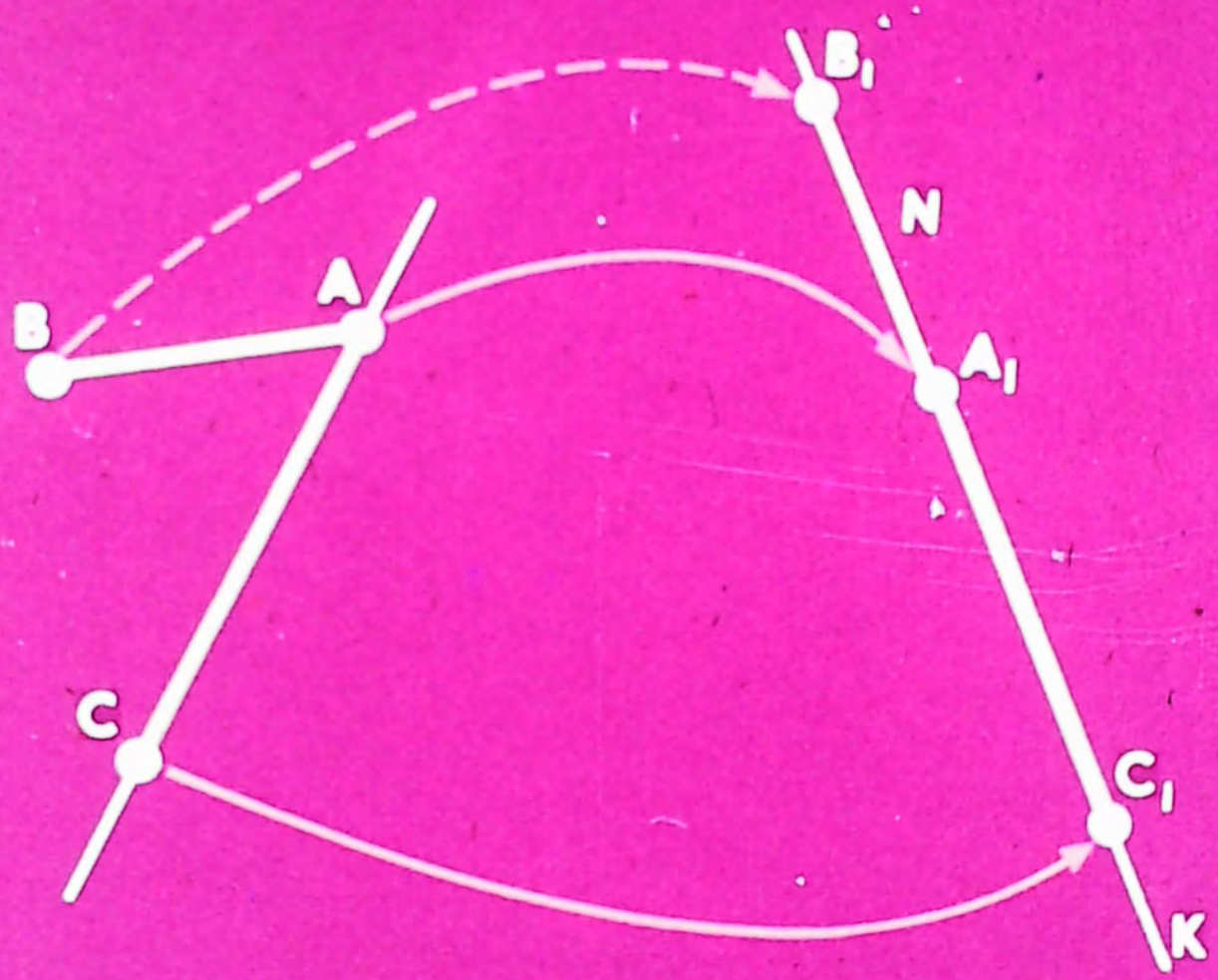

$|AC|<|AB|+|BC|$, т. к. $B \notin (AC)$. Пусть $q(B)=B_1$. Тогда $|AC|=|A_1C_1|$; $|AB|=|A_1B_1|$; $|BC|=|B_1C_1|$. Следовательно, $|A_1C_1|<|A_1B_1|+|B_1C_1|$. Но $|A_1C_1|=|A_1B_1|+|B_1C_1|$, т. к. $B_1 \in [A_1C_1]$. Полученное противоречие доказывает, что $q(B)=B_1$.

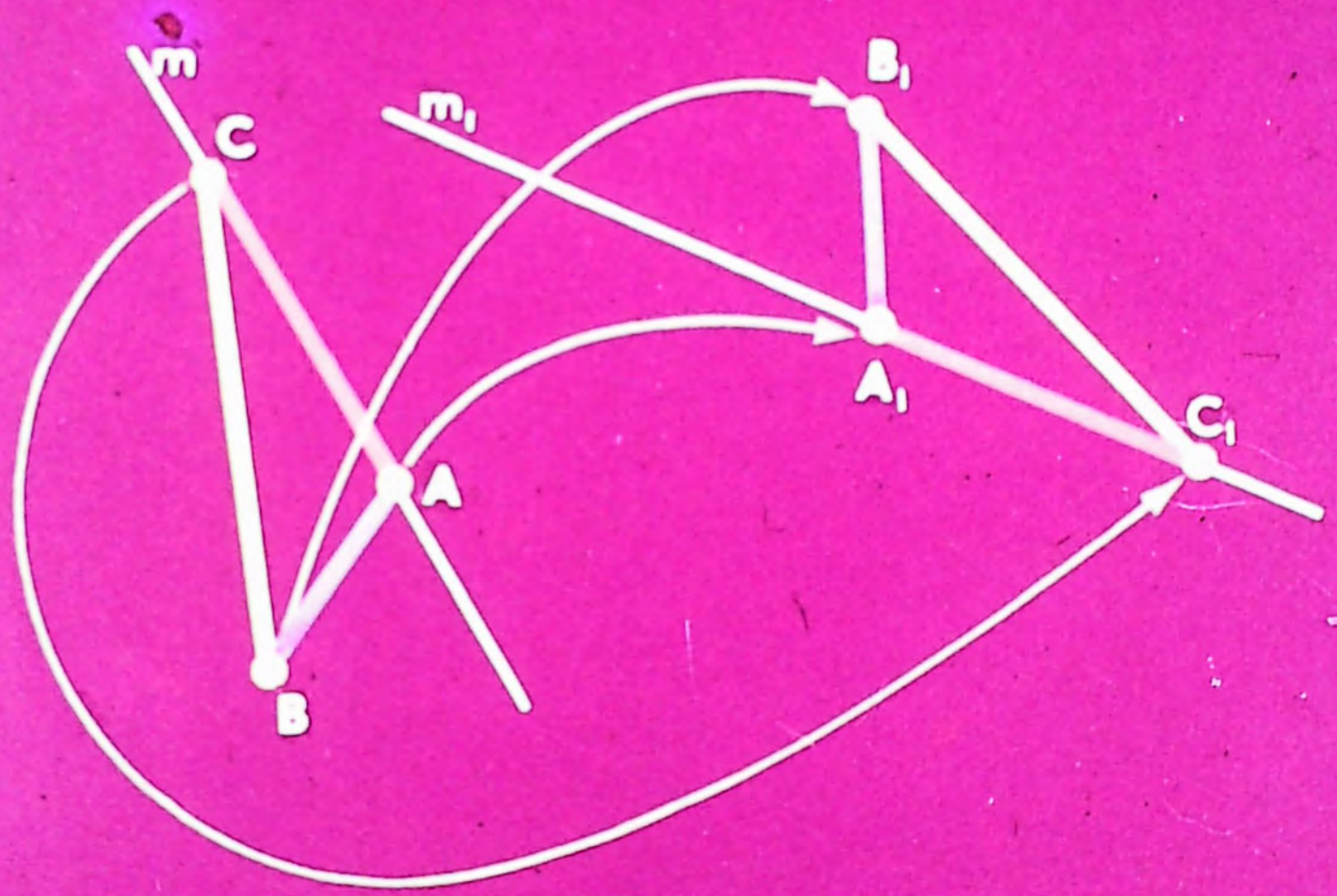

$B \notin (AC)$, $B_1 \in (A_1C_1)$. В перемещении q: $q(A)=A_1$, $q(C)=C_1$. Почему $q(B) \neq B_1$? Может ли $q(B) \in [C_1K)$?

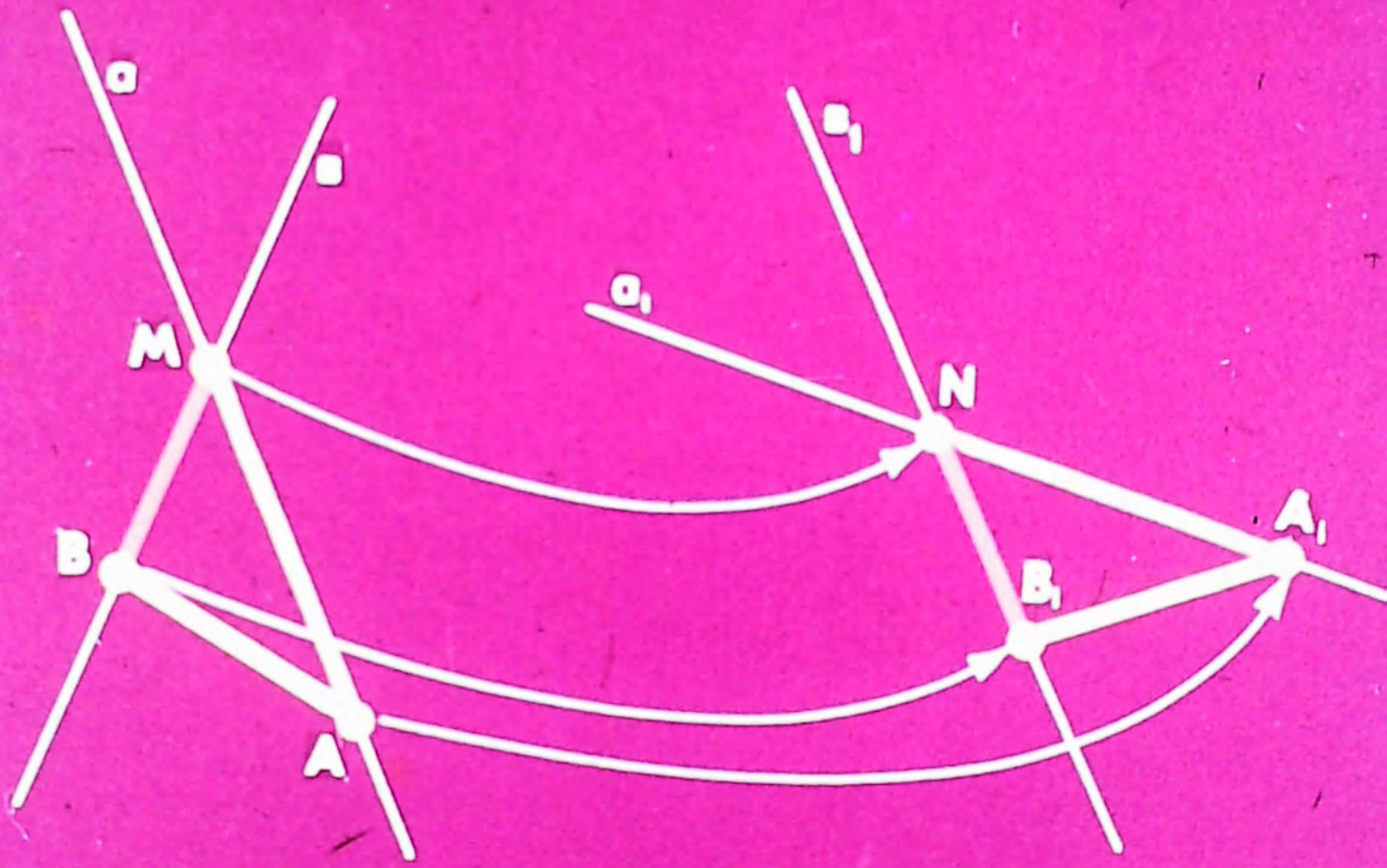

В любом перемещении образом трёх точек, не лежащих на одной прямой, являются три точки, не лежащие на одной прямой.

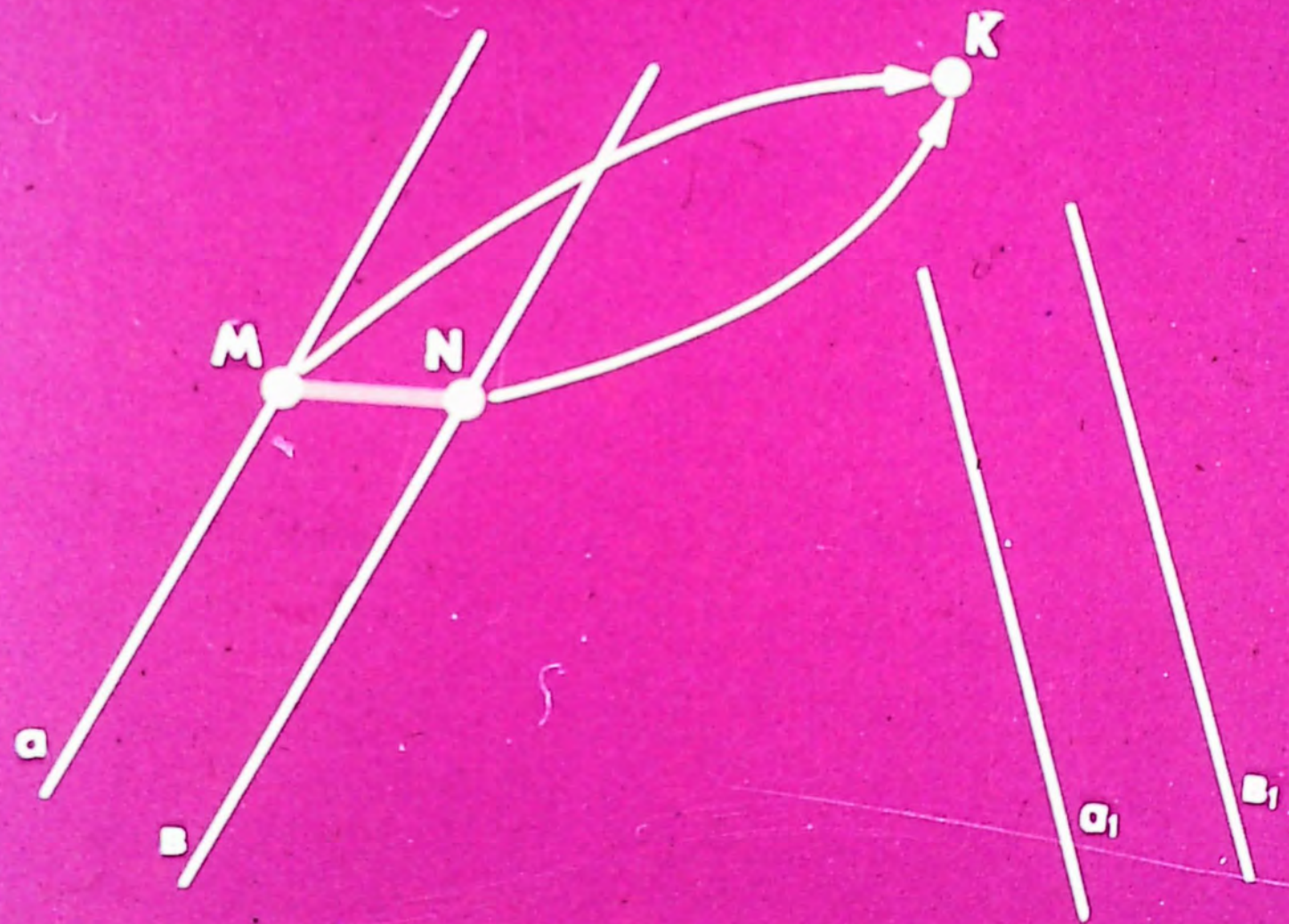

В перемещении h: $a \to a_1$ и $в \to в_1$, $a \cap в = M$. Почему $h(M) \in a_1$ и $h(M) \in в_1$? Верно ли высказывание: $h(A) \notin в_1$; $h(A) \in a_1$; $N = a_1 \cap в_1$, где $N = h(M)$?

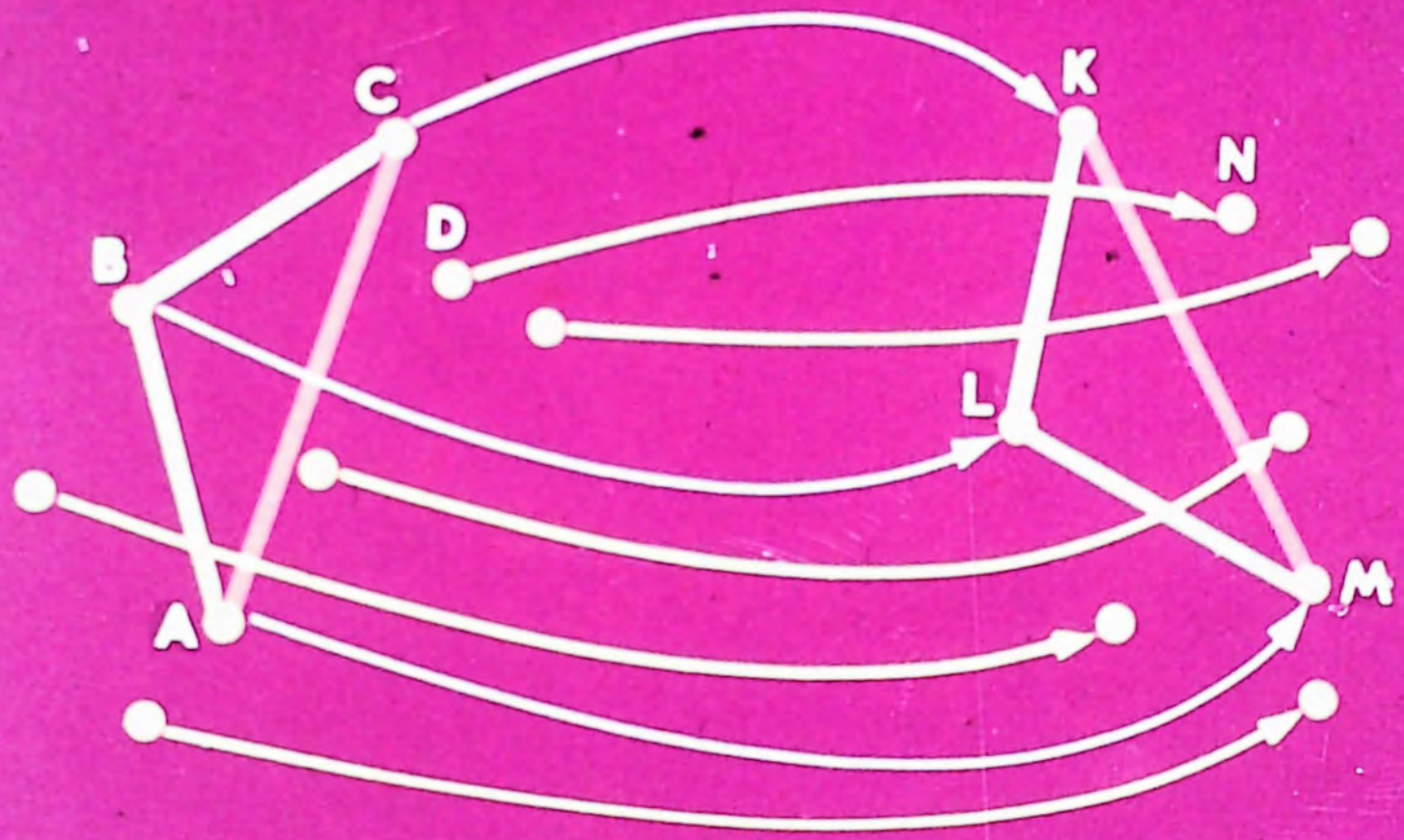

$a \cap b = \varnothing$. В перемещении p: $a \to a_1$ и $b \to b_1$. Верно ли высказывание: $a_1 \cap b_1 = K$; $a_1 \cap b_1 = \varnothing$?

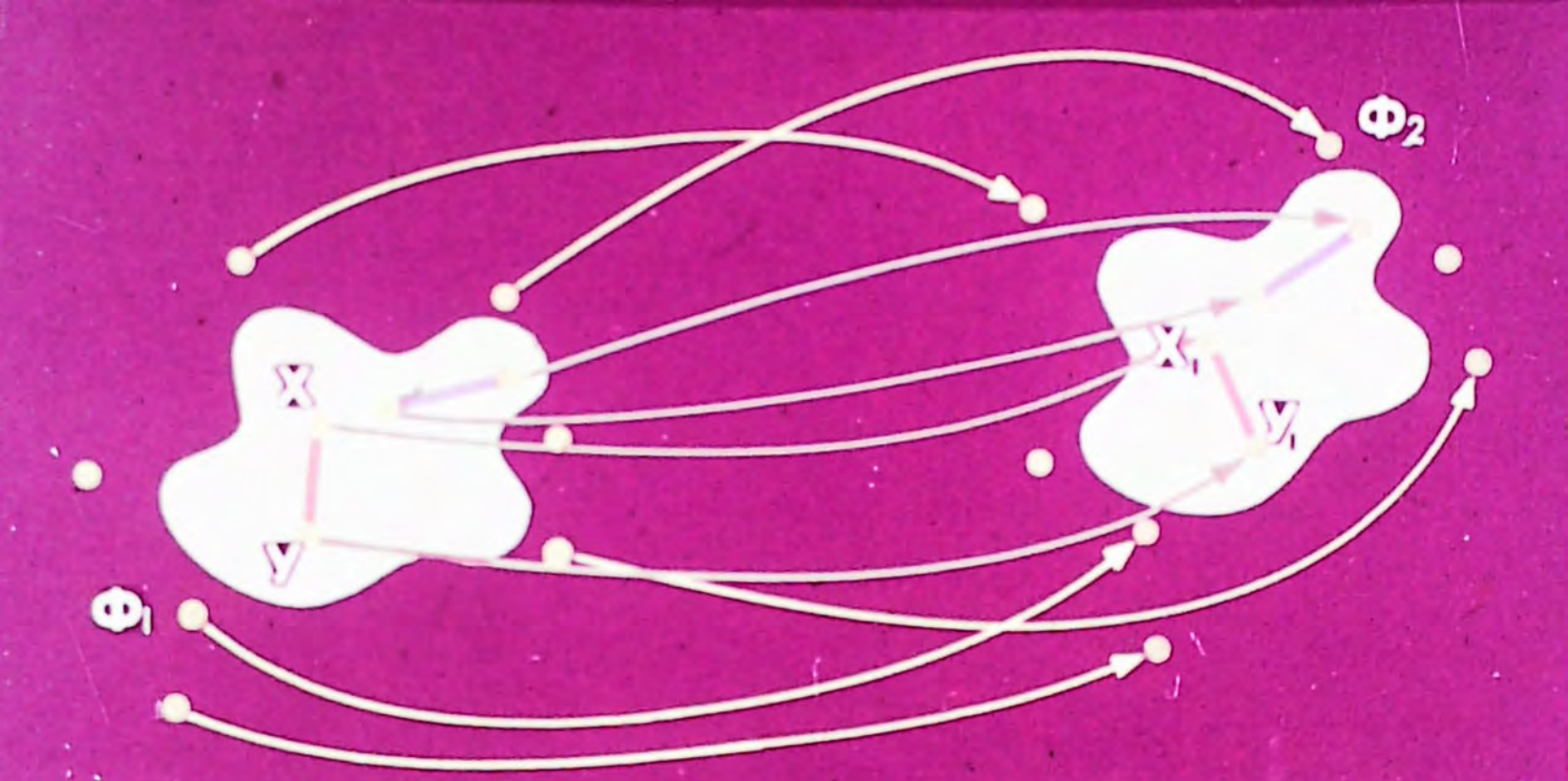

Стрелками указаны образы некоторых точек плоскости в перемещении q. Синие стрелки задают отображение фигуры {A,B,C} на фигуру {K,L,M} с сохранением расстояний между точками. Следовательно, {A,B,C} ≅ {K,L,M}. Почему {A,D} ≅ {M,N}; {A,B,C,D} ≅ {K,L,M,N}?

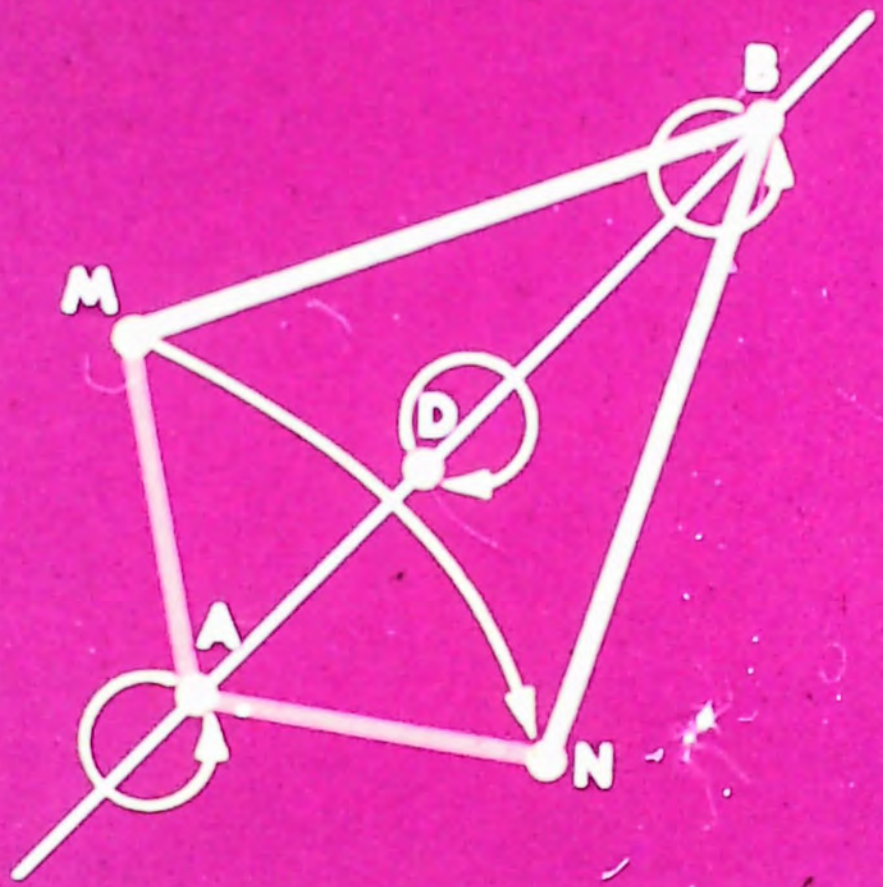

Фигура $Ф_2$ образ фигуры $Ф_1$ в перемещении ℓ. Верно ли высказывание $|XY|=|X_1Y_1|$, где $X_1=\ell(X)$ и $Y_1=\ell(Y)$? Расстояние между любыми двумя точками фигуры $Ф_1$ равно расстоянию между их образами в перемещении ℓ, т. е. существует отображение фигуры $Ф_1$ на $Ф_2$, сохраняющее расстояния между точками. В перемещении образом любой фигуры является фигура, ей конгруэнтная.

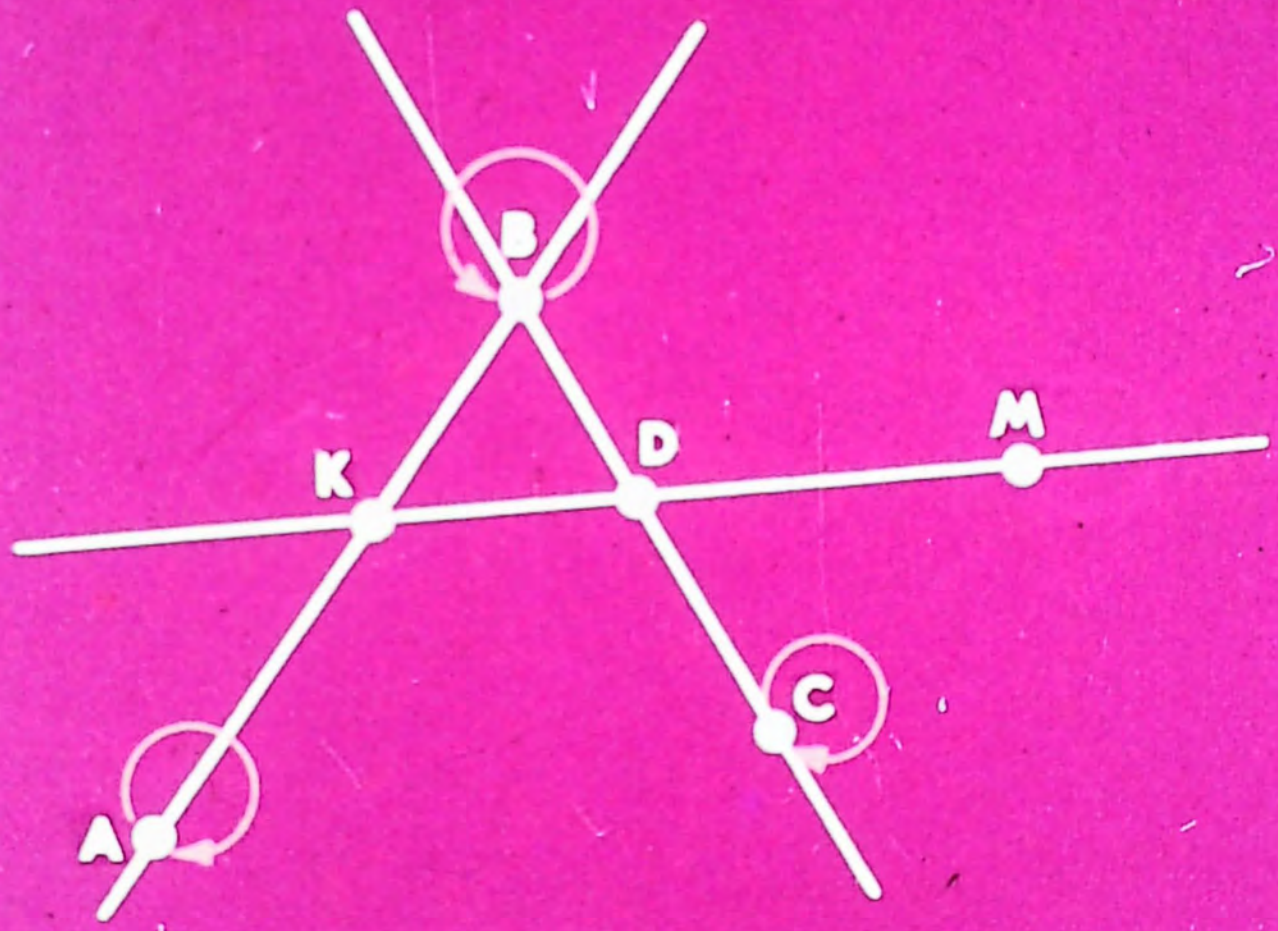

S—перемещение. S(A)=A; S(M)=N; S(B)=B. Укажите образ: [MA]; [MB]; [AB]. Верно ли высказывание: S(D)∈[AB]; S(D)=D? В перемещении S образом любой точки прямой AB является сама эта точка.

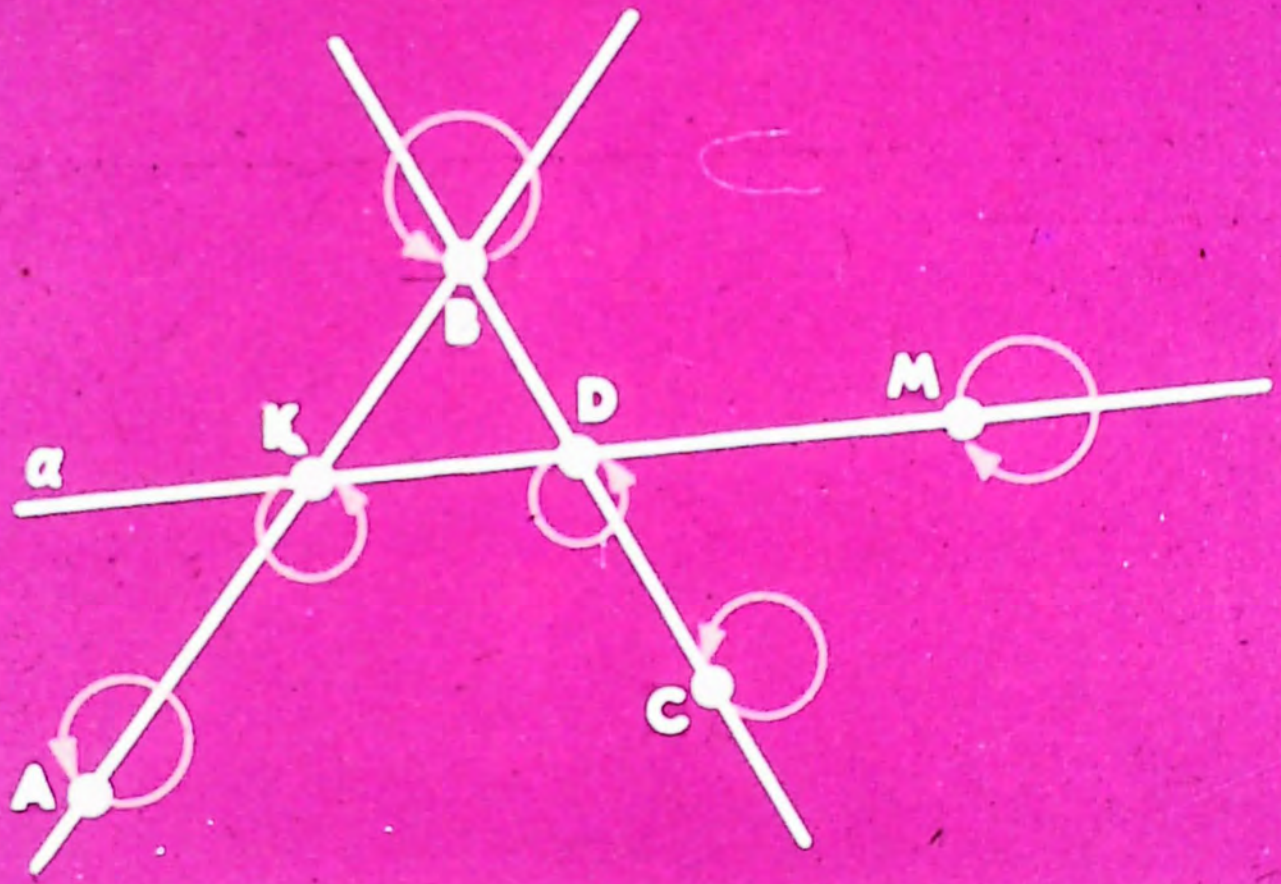

В перемещении E: E(A)=A, E(B)=B, E(C)=C. C∉(AB). Докажите, что образом любой точки плоскости в перемещении E является сама эта точка.

Пусть M — любая точка плоскости. Через точку M проведём прямую a так, что $a \cap (AB) = K$ и $a \cap (BC) = D$. $E(K) = K$ и $E(D) = D$. Но $M \in (KD)$. Следовательно, $E(M) = M$. Перемещение E называется тождественным отображением плоскости на себя.

КОНЕЦ

● Диафильм по геометрии для 6 класса
сделан по заказу Министерства просвещения СССР

Автор Н. Копытов
Художник-оформитель Н. Дунаева
Редактор Г. Витухновская

Студия «Диафильм» Госкино СССР, 1975 г.
101000, Москва, Центр, Старосадский пер., д. № 7
Д-333-75
Цветной 0-30